جمهوری اسلامی ایران
وزارت تعاون، کار و رفاه اجتماعی

سازمان آموزش فنی و حرفه ای کشور

معاونت پژوهش، برنامه‌ریزی و سنجش مهارت
دفتر سنجش مهارت و صلاحیت حرفه‌ای

آزمون دانشی
(آنلاین-کتبی کاغذی)

خدمات

گروه : فنآوری اطلاعات

نام استاندارد: کاربر گرافیک رایانه ای با adobe Illustrator

کد استاندارد: ۷۳۲۱۲۰۵۳۰۰۱۰۰۰۱

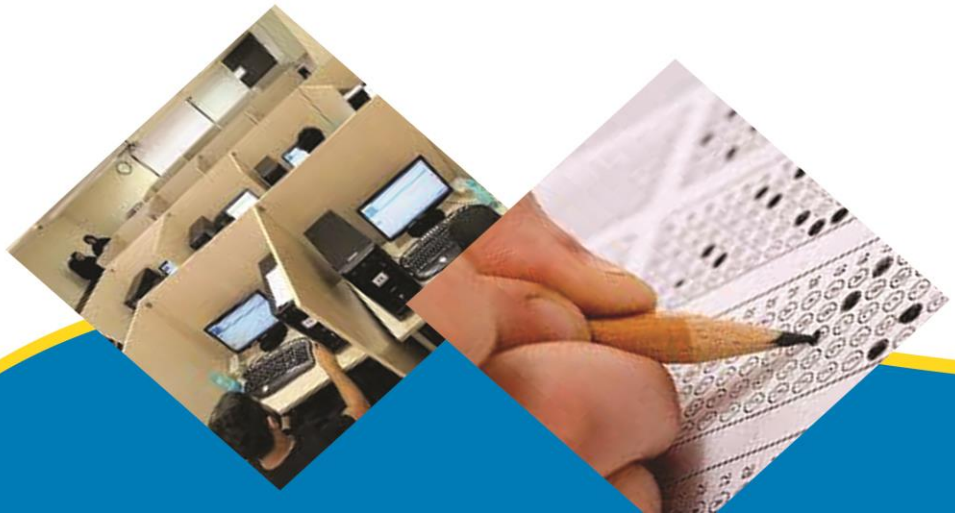

۱-درکدام نوع نرم افزارتصاویرساختارمستقلی داردوازمجموعه ای ازخطوط ومنحنی که براساس فرمول های ریاضی محاسبه وتعریف می شود؟

الف-برداری

ب-پیکسلی

ج-Raster

د-bitmap

۲-فرمت فایلهای ایجاد شده توسط نرم افزار Illustrator کدام است؟

الف-CDR

ب-BMP

ج-PSD

دAi

۳-کلید میانبر برای ایجاد یک سند کدام گزینه است؟

الف-ctrl+A

ب-ctrl+M

ج-ctrl+N

د-shift+N

۴-جهت دسترسی و تنظیمات ابزارهای موجود در نرم افزار از کدام گزینه استفاده می شود؟

الف-Toolbox

ب-Controlbox

ج-Menu bar

د-Status bar

۵-برای نمایش پنل ها از کدام منو استفاده می شود؟

الفEdit

بView

جWindow

دSelect

۶-در یک مسیر به فاصله بین دو نقطه ..... می گویند.

الفSegment path

بAnchor point

جPath

دDistance

۷ - توسط کدام ابزار می توان یک مسیر دلخواه ترسیم کرد؟

الفLine Tool

بPen Tool

جType Tool

دHand Tool

۸-نقاطی که سبب اتصال مسیرها به یکدیگر به صورت تند و زاویه دار می شوند چه نام دارند؟

الفCusp

بSmooth point

جCorner Point

دSymmetrical

۹-ابزار Flare یک ..... می باشد.

الف -چندضلعی

ب -مسیر بسته

ج -قلم مو

د -شی نورانی

۱۰-برای اضافه کردن نقطه به مسیر از گزینه ..... استفاده می شود.

الفDelete anchor point

بConvert anchor point

جAdd anchor point

دFidelity

۱۱- برای ایجاد یک مسیر بسته کدام کلید به کار می رود؟

الفAlt + Ctrl

بAlt

جctrl

دshift

۱۲برای انتخاب کامل مسیر یا شی از کدام ابزار استفاده می شود؟

الفMagic wand

بGroup Selection Tool

جDirect Selection Tool

دSelection Tool

۱۳-با انتخاب کدام گزینه از منوی select تمامی اشیا یک فایل که دارای ویژگی مشترک هستند به حالت انتخاب در می آیند؟

الفSame

بRotate

جReflect

دBounding Box

۱۴-برای قرار دادن اشیا تحت زاویه مشخص به صورت افقی یا عمودی از ..... استفاده می شود.

الفDistort

بinverse

جshear

دMove

۱۵-کدام پنل برای تغییر مکان، اندازه و چرخش اشیا به کار می رود؟

الفNavigator

بTransform

جscreen

دBasic

۱۶-کلید میانبر ابزار Lasso چیست؟

الفQ

بL

جS

دO

۱۷-برای گروه بندی اشکال کدام گزینه صحیح است؟

الفEdit-Group

بObject-Group

جLayer-Group

دFile-Group

۱۸-کدام پانل برای ساخت جعبه رنگ و استفاده از رنگ های ساخته شده در دفعات بعدی است؟

الفAppearance

بFill

جSwatch

دColor

۱۹- از کدام تکنیک برای ایجاد شبکه تور مانند بر روی شی استفاده می شود؟

الفStroke

بFill

جSpot

دMesh

۲۰- توسط کدام ابزار می توان شیب های خطی یا شعاعی بر روی اشیا اعمال کرد؟

الفGradient Tool

بBrush Tool

جPattern Tool

دLasso Tool

۲۱- برای ذخیره کردن رنگ در کتابخانه از چه قالبی استفاده می شود؟

الفColor

بASE

جAi

دbmp

۲۲- برای ایجاد اعوجاج و پیچ و تاپ در متن از کدام گزینه استفاده می شود؟

الفTouch point Tool

بArea Type Tool

جArtistic text

دMake Envelope

۲۳- به منظور استفاده از غلط گیر املایی در متون انگلیسی گزینه Check Spelling را از منوی ..... انتخاب می کنیم.

الفfile

بEdit

جType

دobject

۲۴- روش اصلی وارد کردن فرمت های مختلف به داخل اسناد.....

الفReplace

بPlace

جImport

دLink

۲۵- کدام جلوه برای درج سایه داخلی استفاده می شود؟

الفDrop shadow

بRasterize

جFeather

دPucker&Bloat

۲۶- از کدام پانل برای مسیریابی تصویر پیکسلی استفاده می شود؟

الفApperance

بRoughen

جImage Trace

دInfo

۲۷- در کدام روش سه بعدی سازی در نتیجه دوران یا دور زدن شی حول یک محور صورت می گیرد؟

الفExtrude&Bevel

بConvert

جRotation

دRevolve

۲۸-کدام ابزار برای نمونه گیری رنگ بکار می رود؟

الفSpray tool

بEye dropper

جmesh tool

دBlend tool

۲۹- دستیابی به اطلاعات فایل های لینک شده از مهم ترین ویژگی های کدام پالت می باشد؟

الفLINKS

بGRADIENT

جBRUSH

دCOLOR

۳۰- ابزار SPIRAL TOOLS برای رسم کدام شکل می باشد؟

الف -رسم خطوط مختلف

ب -رسم بیضی

ج -رسم شکل حلزون

د -رسم کمان

۳۱- برای محافظت از تصویر و ویرایش بخشی از تصویر از چه تکنیکی استفاده می شود؟

الفOpacity

بIsolate

جTransparency

دMask

۳۲- برای ایجاد clipping Mask از چه منویی استفاده کرد؟

الفObject

بSymbol Sizer

جintersect

دGradiant

۳۳- ..... به ویژگی ها و خصوصیات از پیش تعریف شده که در قالب کتابخانه ای وجود دارند اطلاق می شود.

الفLibrary

بGraphic Style

جپOpcity Mask

دGroup

۳۴- کلید میانبر پالت لایه چیست ؟

الفF1

بF5

جF7

دF2

۳۵- نماد زنجیر بر روی سیمبل به چه معناست؟

الف -غیر قابل حذف

ب -غیر قابل لود کردن

ج -غیر قابل دخیره سازی

د -غیر قابل ویرایش

۳۶-برای کم کردن سایز نمادها از ..... استفاده می کنیم.

الفAlt

بAlt+Shift

جShift

دCtrl

۳۷- به منظور رسم نمودار دایره ای از کدام ابزار استفاده می کنیم؟

الفArea Graph

بLine Graph

جPie Graph

دbar Graph

۳۸- در نرم افزار Illustrator ، حیط کاری بطور پیش فرض روی کدام گزینه تنظیم شده است؟

الفAutomate

بTracing

جEssentials

دPainting

۳۹- برای تولید خروجی از نرم افزار از کدام منو استفاده می شود؟

الفFile/save as

بCtrl+s

جFile/Export

دFile/save

۴۰- گرافیست حرفه ای کدام ویژگی زیر را برای کسب و کار ندارد؟

الف -مهارت در طراحی

ب -مهارت های ارتباطی،هنری و تصویرسازی

ج -داشتن سرمایه زیاد

د -ایده های نو

۴۱- کدام نرم افزار زیر مختص کار با تصاویر پیکسلی است؟

الفPhotoshop -

بIllustrator -

جFreehand -

دCorelDraw -

۴۲-کدامیک از پروفایل های پنجره New برای ایجاد اسناد مانیتوری به کار می رود؟

الفDevice

بPrint

جVideo &Film

دBasic RGB

۴۳-کدام فرمت برای توصیف گرافیک ۲ بعدی و برنامه های گرافیکی در XML است؟

الفAi
بIIS
جSVG
دEPS
۴۴- برای انجام عملیات روی صفحات و مدیریت آنها (نمایش صفحه-ایجاد،حذف و جابجایی) در Illustrator از چه پنلی استفاده می شود؟
الفWorkspace
بArtboard
جStage
دsheet
۴۵- ابزار MeasureTool اطلاعات اندازه گیری را در کدام پنل نمایش می دهد؟
الفNavigation
بColor
جInfo
دMeasure
۴۶- از کدام پالت برای مدیریت مسیرها استفاده می شود؟
الفPath
بHistory
جLaye
دChannelr
۴۷- برای تغییر حالت مسیر از گزینه ..... استفاده می شود.
الفDelete anchor point
بConvert anchor point
جAdd anchor point
دFidelity
۴۸- در هنگام استفاده از Shape Builder با نگه داشتن کدام کلید مسیرها حذف خواهد شد؟
الفAlt + Ctrl
بCtrl
جAlt
دshift
۴۹- با کدام گزینه میزان دقت ابزار در هنگام ترسیمات تعیین می شود؟
الفKeep selected
بFill
جSmoothness
دFidelity
۵۰- برای تنظیم چندضلعی های ستاره ای از کدام ابزار استفاده می شود؟

الفRounded rectangle
بPolygon Tool
جStar Tool
د-Elips Tool51

۵۱- به نقاطی که دستگیره های آن حالت نامتقارن دارند (غیر الاکلنگی)..... گویند.

الفSmooth
بCusp
جSymmetrical
دSegment

۵۲- برای انتخاب نقاط لنگری تشکیل دهنده یک مسیر و دستگیره های آن از کدام گزینه استفاده می شود؟

الفMagic wand
بGroup Selection Tool
جSelection Tool
دSelection Tool Direct

۵۳- برای قرینه سازی شکل از ..... استفاده می شود.

الفReflect
بRotate
جMove
دBounding Box

۵۴- برای بازیابی ناحیه انتخابی قبلی کدام گزینه مناسب است؟

الفSimilar
بDeselect
جReselect
دInverse

۵۵- برای انتقال شی انتخاب شده به لایه جاری یا فعال از کدام گزینه انتخاب می شود؟

الفSend to back
بSend to current Layer
جBring Forward
دBring Backward

۵۶- برای کج کردن و تغییر شکل اشیا از ..... استفاده می شود.

الفDistort
بOpacity
جMove
دshear

۵۷- دستور Flatten image چه کاری انجام می دهد؟

الف -لایه فعال را با لایه زیرین ادغام می کند

ب -تمام لایه ها را به صورت یک لایه در می آورد.

ج -فقط لایه هایی که دیده می شود را ادغام می کند.

د -لایه های انتخابی را ادغام می کند.

۵۸- کدامیک از کاربرد های براش ها نیست؟

الف -رنگ آمیزی

ب -نقاشی کردن

ج -تقلید خطاطی و خوشنویسی

د -ایجاد حاشیه

۵۹- کدام مد رنگی محدوده رنگی استاندارد وب را نمایش می دهد؟

الفGrayScale

بRGB

جCMyk

دWeb safe RGB

۶۰- برای ایجاد شیب رنگی شعاعی از کدام گزینه استفاده می شود؟

الفType/Redial

بType/Linear

جType/Diamond

دType/Reflect

۶۱- به چند روش می توان بر روی شی Mesh ایجاد کرد؟

الف -۳

ب -۲

ج -۱

د -۴

۶۲- در هنگام تایپ برای تنظیم خصوصیات خط انتخاب شده از کدام گزینه استفاده کنیم؟

الفoption

بstroke

جopacity

دCharacter

۶۳-برای قرار دادن متن روی مسیر مورد نظر متن به مسیر .....

الفType/Paragraph

بType/Create outline

جType/Type on path tool

دType/ Create outline

۶۴- جلوه تغییر شکل به صورت برآمدگی و جمع شدگی کدام گزینه است ؟

الفDrop shadow

بPucker&Bloat

جFeather

دRasterize

۶۵- جلوه تبدیل شکل برداری به پیکسلی.....

الفRasterize

بInner Glow

جRevolve

دRoughen

۶۶- ایجاد جلوه نور بیرونی کدام گزینه است؟

الفRasterize

بInner Shadow

جOuter Glow

دWarp

۶۷- در هنگام استفاده از جلوه D۳ برای تغییر در عمق یک شیء گزینه ..... را افزایش می دهیم.

الفHeight

بBevel

جsurface

دdepth

۶۸- هنگام استفاده از جلوه D۳ مقدار پرسپکتیو در چه بازه ای قابل تغییر است؟

الف -صفر تا ۱۸۰ درجه

ب -صفر تا ۱۶۰ درجه

ج -صفر تا ۱۰۰ درجه

د -صفر تا ۳۶۰ درجه

۶۹- برای قرار دادن سمبل روی وجوه مختلف یک مکعب از کدام گزینه پنجره D۳ استفاده می کنیم؟

الفMap Art

بMore Option

جBevel

دCap

۷۰- به منظور یکپارچه کردن دو شکل ترسیم شده در Art board ازکدام گزینه استفاده کنیم؟

الفMinus

بTrim

جUnite

دExclude

۷۱- برای تغییر دادن مقدار شفافیت یک شیء گزینه ..... را کم یا زیاد می کنیم.

الفContrast

بHue

جSaturation

دOpacity

۷۲- برای اینکه شیء انتخاب شده در بالاترین لایه قرار گیرد از گزینه ..... استفاده می کنیم.

الفArrange/ Bring to Front
بArrange/ Send to back
جTransform/ Send to back
دTransform/ Bring to Front

۷۳-کدام نوع ماسک تحت تاثیر درجات مختلف خاکستری قرار می گیرد؟

الفClipping mask
بOpacity mask
جGradiant mask
دLayer mask

۷۴- برای مرتب سازی لایه ها از کدام دستور استفاده می شود؟

الفPreview
بLock
جArrange
دOpacity

۷۵- ابزار SYMBOL SPRAYERاز کدام منو قابل فعال شدن هستند؟

الفFILE
بEDIT
جVIEW
د-WINDOW76

۷۶- از کدام پنل برای نگهداری نمادهای گرافیکی ، و پلی ارتباطی برای دسترسی به نمادهای موجود در کتابخانه استفاده می شود؟

الفSymbol
بLayer
جControl
دPattern

۷۷- برای اینکه تغییرات اعمال شده فقط روی سیمبل مورد نظر باشد و روی سایر نمونه ها تغییری ایجاد نکند

.....

الف -دو بار کلیک روی سیمبل و ورود به حالت ایزوله
ب -از پنل سیمبل نماد زنجیر را غیر فعال می کنیم.
ج -قبل از رفتن به حالت ایزوله روی نمونه کلیک راست و گزینه Break Link to symbol را انتخاب می کنیم.
د -روی دکمه برگشت کلیک می کنیم.

۷۸- برای وارد کردن یک عکس با فرمت JPG به Art board کدام مسیر درست است؟

الفobject/ place
بEdit/ place
جFile/ place
دobject/ Arrange/ place

۷۹-کدام تکنیک زیر تصاویر را به قطعات مورد نظر تقسیم کرده تا قطعات تصویر سریعتر از کل تصویر بارگذاری شوند؟

الف -تکنیک Grouping

ب -تکنیک Cliping mask

ج -تکنیک برش تصاویر یا Slicing

د -تکنیک Guide

۸۰- در حیطه ها و تخصص های طراحی گرافیک کدام گزینه صحیح نیست؟

الف -ارتباط بصری - تخیل و خلاقیت

ب -گرافیک محیطی

ج -برنامه نویسی

د -تصویر سازی

۸۱- تعیین کیفیت یا تفکیک پذیری صفحات در اسناد با ساختار پیکسلی از کدام گزینه استفاده می شود؟

الفRaster effect

بColor mode

جPreview mode

دNavigation

۸۲-نرم افزار Illustrator بر مبنای گرافیک ..... طراحی شده است.

الفPixle

بBitmap

جRaster

دVector

۸۳- کلید میانبر برای باز کردن یک سند کدام گزینه است؟

الفctrl+A

بctrl+M

جctrl+O

دshift+N

۸۴- کلید میانبرابزار Selection Tool چیست؟

الفM

بV

جO

دY

۸۵-Toolboxچیست؟

الف -نوار حالت

ب -نوار منو

ج -جعبه ابزار

د -پالت متحرک یا شناور

-۸۶برای رنگ آمیزی اشکال بر پایه Face , Edge از کدام گزینه استفاده می کنیم؟

الف- Live paint Bucket
ب- Flare
ج- Fill
د- Storke

-۸۷میزان نرم شدن و انحنای اعمال شده در هنگام استفاده از ابزار ترسیمات با کدام گزینه تعیین می شود؟
الف- Keep selected
ب- Smoothness
ج- Fill
د- Fidelity

-۸۸برای بازیابی مسیرهای اولیه و اشیا ترکیبی از ..... استفاده می شود.
الف- Shape Builder
ب- ellipse tool
ج- Release
د- Path Finder

-۸۹برای حذف نقطه از مسیر از کدام گزینه استفاده می شود؟
الف- Convert anchor point
ب- Fidelity
ج- Add anchor point
د- Delete anchor point

-۹۰برای رسم چندضلعی از کدام ابزار استفاده می شود؟
الف- Rounded rectangle
ب- Star Tool
ج- Polygon Tool
د- Elips Tool

-۹۱کدام گزینه برای ترکیب یا تجزیه مسیرها به کار می رود؟
الف- Segment
ب- Compound Path
ج- Smooth point
د- Corner Point

-۹۲برای اقدام به انتخاب محدوده های رنگی مشابه کدام گزینه مناسب است ؟
الف- Selection Tool
ب- Group Selection Tool
ج- Direct Selection Tool
د- Magic wand

-۹۳برای تنظیم شفافیت لایه از کدام گزینه استفاده می شود؟
الف- Opacity
ب- Rotate

ج- Reflect
د- Bounding Box
-۹۴برای تغییر اندازه اشیا از کدام گزینه استفاده می شود؟
الف- Move
ب- Shear
ج- Scale
د- Same
-۹۵برای معکوس کردن انتخاب از کدام گزینه استفاده می شود؟
الف- Group
ب- inverse
ج- Lasso
د- Deselect
-۹۶برای انتقال شی انتخاب شده به لایه زیرین از کدام گزینه انتخاب می شود؟
الف- Send to back
ب- Send to current Layer
ج- Bring Forward
د- Bring Backward
-۹۷با کدام دستور لایه های انتخابی ادغام می شود؟
الف- Merge layer
ب- Merge selected
ج- Visible
د- Flatten image
-۹۸برای ایجاد بافت عددی و منظم از کدام گزینه استفاده می شود؟
الف- Flat
ب- Edge
ج- Regular Mesh
د- Irregular Mesh
-۹۹عناصری که با تکرار و ریتم سطح یا رویه یک شکل را پر می کنند؟
الف- Spot
ب- Appearance
ج- Swatch
د- Pattern
-۱۰۰در مد رنگی HSB کاراکتر S به چه معناست؟
الف -اشباع رنگ
ب -خلوص رنگ
ج -تیرگی رنگ
د -روشنایی رنگ

-۱۰۱برای ایجاد شیب رنگی خطی از کدام گزینه استفاده می شود؟
الف- Type/Redial
ب- Type/Linear
ج- Type/Diamond
د- Type/Reflect
-۱۰۲گزینه LEADINGکدام عمل زیر را انجام می دهد؟
الف -فاصله بین حروف را کاهش می دهد
ب -متن را در حاشیه ی شکل قرار می دهد
ج -نوعFONT و اندازه آن تغییر می کند
د -فاصله بین سطرهای متن را افزایش می دهد
-۱۰۳توسط کدام گزینه می توان متن را به صورت عمودی نوشت؟
الف- TYPE ONE PATH
ب- AREA TYPE
ج- OVERTICAL TYPE
د- PARAGRAPH
-۱۰۴کدام جلوه موجب به هم ریختگی و تغییر شکل اشیاء می شود؟
الف- Rasterize
ب- Warp
ج- Convert to shape
د- Rotation
-۱۰۵کدام جلوه شی را بصورت دندانه دار و ناهموار تبدیل می کند؟
الف- Roughen
ب- Extrude
ج- Image Trace
د- Bevel
-۱۰۶برای اضافه کردن جلوه بر روی اشیا از کدام گزینه را انتخاب می کنیم ؟
الف- Measure
ب- Info
ج- Apperance/ Add new Effect
د- Paragraph
-۱۰۷برای ایجاد کردن یک استوانه با استفاده از یک مستطیل کدام گزینه منوی Effect را به کار ببریم؟
الف -۳D/ Extrude & Bevel
ب -۳D/ Rotate
ج -۳D/iverse
د -۳D/ Revolve
-۱۰۸برای ویرایش و تغییرات در تصاویر ۳D از چه پالتی استفاده می کنیم؟
الف- Distort

ب- Appearance
ج- Expand
د- Attributes
-۱۰۹برای چرخش و تغییر جهت دادن سمبلهایی که توسط اسپری رسم شده اند از کدام ابزار استفاده می شود؟
الف- Symbol Spin tool
ب- Symbol Satin tool
ج- Symbol Style tool
د- Symbol Shift tool
-۱۱۰برای اینکه عناصر از حالت قفل شده خارج شوند مسیر زیر را دنبال می کنیم؟
الف- object/lock
ب- object/ ungroup
ج- object/ unlock
د- object/group
۱۱۱-New Sublayer برای اعمال چه گزینه در قسمت لایه ها می باشد ؟
الف -برای حذف لایه
ب -برای ایجاد نام لایه
ج -برای ایجاد یک لایه جدید
د -برای ایجاد یک زیر لایه
-۱۱۲برای اجرای Clipping Mask .....
الف- Ctrl+7
ب- Ctrl+5
ج- Ctrl+3
د- Ctrl+9
-۱۱۳با انتخاب کدام گزینه می توان شفافیت تصاویر قرار گرفته در لایه را تعیین نمود؟
الف- Transparent
ب- Dim image to
ج- Lock
د- Show
-۱۱۴برای کپی یا نسخه برداری از لایه کدام گزینه استفاده می شود؟
الف- New Layer
ب- Arrange
ج- Duplicate
د- Delete Layer
-۱۱۵برای ایجاد اندازه های تصادفی و نا منظم از چه ابزاری می_توان استفاده کرد؟
الف- Object
ب- Gradiant
ج- intersect

دSymbol Sizer tool -

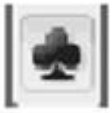

-۱۱۶شکل روبرو نشانگر کدام یک از ابزار های زیر است؟

الفsymbol -

بstroke -

جlayers -

دDin -

-۱۱۷کدام گزینه از ابزار SYMBOL شکل ها را کم رنگ تر و شفافیت آن ها را کم می کند؟

الفSYMBOL STAINE -

بSYMBOL SPRINNER -

جSYMBOL SCREENER -

دSYMBOL SPRAY -

-۱۱۸برای گرفتن خروجی فایل از چه فرمانی استفاده می کنیم؟

الفSave -

بSave as -

جExport -

دSave in -

-۱۱۹کدام فرمت تصویر برای استفاده در وب مناسب است؟

الفBmp -

بpsd -

جPng -

دSwf -

-۱۲۰کدام تکنیک زیر برای راه اندازی یک کسب و کار ضروری است؟

الف -رشد و نگرش کارآفرینانه

ب -یادگیری حرفه ای یک کسب و کار

ج -داشتن سرمایه به میزان لازم

د -به دنبال یک همکار یا شریک قابل اعتماد باشید.

-۱۲۱برای نصب برنامه illustrator حداقل سرعت پردازنده چقدر است؟

الف -۱,۸ مگا هرتز

ب -۱,۸ گیگا هرتز

ج -۵۱۲مگا بایت

د -۵۱۲ مگا هرتز

-۱۲۲کدام گزینه درنوار دستورات قرار گرفته ونحوه مرتب سازی پنجره ها را مشخص می نماید؟

الفfloat all windows -

بarrange windows -

ج documents -
د arrange -
۱۲۳-برای وارد کردن اسناد به محیط Illustrator کدام گزینه استفاده می شود ؟
الف Import -
ب Place -
ج Open -
د Export -
۱۲۴-برای تغییر نوع ابزار انتخاب شده در یک گروه از ابزار های جعبه ابزار کدام کلید ها به کار می رود؟
الف alt+Click -
ب shift+Click -
ج double Click -
د Alt -+کلید میانبرابزار
۱۲۵-برای نمایش پنل ها از کدام منو استفاده می کنیم؟
الف Edit -
ب view -
ج window -
د select -
۱۲۶-کلید میان بر دستور Open کدام است؟
الف Ctrl+o -
ب Alt+P -
ج Alt+O -
د Ctrl+p -
۱۲۷-اساس کار با تصاویر Bitmap چیست؟
الف -پیکسل
ب -بردار
ج -منحنی
د -هر سه مورد
۱۲۸-کدام یک از پروفایل های زیر در پنجره Newبرای ایجاد ایجاد اسناد مانیتوری بکار می رود؟
الف print -
ب Device -
ج Video and Film -
د Basic RGB -
۱۲۹-فرمت پیش فرض فایل های Illustrator چیست؟
الف AI -
ب SVG -
ج EPS -
د ILS -

-۱۳۰این فرمت زبانی برای توصیف گرافیک۲ بعدی و برنامه های گرافیکی در XML است.

الفEPS -

بSVG -

جTIF -

دJPG -

-۱۳۱کلید میانبر Save As کدام است؟

الفCtrl+S -

بShift+Ctrl+S -

جAlt+S -

دCtrl+Alt+P -

-۱۳۲فضای کاری پیش فرض نرم افزار کدام است؟

الفAutomation -

بEssentials -

جLayout -

دSelect -

-۱۳۳گزینه work space در کدام منو قرار دارد؟

الفEdit -

بView -

جwindow -

دSelect -

-۱۳۴ابزار Measure Tool اطلاعات اندازه گیری را در کدام پنل نمایش می دهد؟

الفNavigator -

بMeasure -

جInfo -

دColor -

-۱۳۵میانبر نمایش یا مخفی کردن نقاط راهنما Grid چیست؟

الفCtrl+G -

بShift+ Ctrl+G -

جCtrl -+;

دCtrl -+"

-۱۳۶برای استفاده از خطوط راهنمای هوشمند کدام گزینه باید غیر فعال باشد؟

الفSnap -

بSnap to Guides -

جSnap to Grid -

د -نیاز به غیر فعال کردن گزینه ای نیست.

-۱۳۷با کدام یک از دستورات زیر می توان برای خط یک مسیریک رنگ دلخواه را تعیین کرد؟

الفFill Path -

ب- Strocke Path
ج- clipping path
د- save path
-۱۳۸توسط کدام ابزار می توان یک مسیر دلخواه ترسیم کرد؟
الف- line tool
ب- type tool
ج- pen tool
د- hand tool
-۱۳۹از کدام پالت برای مدیریت مسیر ها استفاده می شود؟
الف- History
ب- Layer
ج- path
د- Apreance
-۱۴۰با استفاده از کدام یک از ابزارهای زیر تعداد گره های موجود بر روی یک مسیر راافزایش می دهد؟
الف- freefrom pen
ب- delete anchor point
ج- add anchor point
د- direct selection
-۱۴۱در یک مسیر به فاصله بین هر دونقطه.....می گویند.
الف- anchor point
ب- segment path
ج- path
د- distance
-۱۴۲برای ایجاد یک مسیر بسته کدام کلید به کار می رود؟
الف- shift
ب- ctrl
ج- alt
د -دابل کلیک روی انتهای مسیر
-۱۴۳نقاطی که سبب اتصال مسیرها به یکدیگر به صورت تند وزاویه دار می شوند چه نام دارند ؟
الف- cusp
ب- symmetrical
ج- smooth point
د- corner point
-۱۴۴کدام ابزار جهت تغییرحالت نقاط لنگری در مسیر استفاده می شود ؟
الف 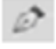 -
ب 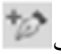 -

ج -

د -

-۱۴۵برای تغییر مد رنگی در پالت رنگ color کدام گزینه درست است ؟

الف- Double click

ب- shift+click

ج- Alt+shift

د- ctrl+m

-۱۴۶در هنگام استفاده از ابزار flare دکمه های جهتی چه عملی انجام می دهند ؟

الف -کم یا زیاد کردن اشعه ها

ب -کم یا زیاد کردن حلقه ها

ج -جابجایی هاله نورانی

د -کوچک یا بزرگ کردن هاله نورانی

-۱۴۷کلید میانبر برای دستورmake کدام است؟

الف- ctrl+m

ب- ctrl+x

ج- Alt+ctrl+x

د- Alt+ctrl+m

-۱۴۸کدام گزینه برای ترکیب یا تجزیه مسیر ها به کار می رود؟

الف- path finder

ب- compound path

ج- shape builder

د- live paint buckit

-۱۴۹کلید میانبر برای نمایش یا پنهان کردن پالت Brush کدام است؟

الف- f5

ب- f7

ج- alt +b

د- ctrl+b

-۱۵۰کلید میانبر دستورshow bounding boxکدام است و این دستور در کدام منو قرار دارد؟

الف- shift+ctrl+s -منوی window

ب- shift +ctrl+b -منویwindow

ج- shift+ctrl+s -منوی view

د- shift+crtl+b -منوی view

-۱۵۱برای فعال کردن ابزار selectionدر هنگام کار با سایر ابزارها کدام کلیک را نگه می دارید؟

الف- alt

ب- ctrl

ج- shift

د- ctrl+alt

-۱۵۲کدام ابزار بر اساس تشبح رنگی اشیا را انتخاب می کند؟

الف- selection

ب- Group selection

ج- Lasso

د- magic wand

-۱۵۳کلید میانبر ابزر Lassoچیست؟

الف- L

ب- s

ج- Q

د- O

-۱۵۴کدام دستور برای بازیابی ناحیه انتخاب قبلی استفاده می شود؟

الف- deselect

ب- reselect

ج- inverse

د- Move

-۱۵۵برای تغییر اندازه شیء نسبت به مرکز کدام کلید را نگه می دارید؟

الف- alt

ب- ctrl

ج- shift

د- ctrl+alt

-۱۵۶کدام دستور برای قرینه سازی شیءبه کار می رود؟

الف- Rotate

ب- scale

ج- Reflect

د- inverse

-۱۵۷کدام دستور نادرست است؟

الف -دستورEach transform کلیه عملیات تغییر شکل شیء را به طورهمزمان انجام می دهد.

ب -دستور transform againعمل تغییر شکل را به حالت قبل بر می گرداند.

ج -دستورMove می تواند شیء را ویرایش کند.

د- free transform - کلیه عملیات تغییر شکل شیءرا ه طور همزمان انجام می دهد.

-۱۵۸توسط کدام گزینه می توان اشیاء را گروه کرد ؟

الف- Object / Group

ب- New Layer

ج- Edit / Group

د- Nested Group

-۱۵۹دستور Flatten Atrwork در منوی پنل Layer چه کاری انجام می دهد؟

الف -لایه فعال را به لایه زیرین ادغام می نماید.
ب -لایه فعال را با لایه روی آن ادغام می نماید.
ج -تمام لایه ها را بصورت یک لایه در می آورد.
د -فقط لایه هایی که دیده می شوند را با هم ادغام می نماید.
-۱۶۰وجود ایکن چشم در کنار لایه نشانه چیست ؟
الف -اتصال لایه
ب -گروه شدن لایه
ج -فعال بودن لایه
د -نمایش لایه
-۱۶۱لایه فعال لایه ای است که .....
الف -بر روی سایر لایه ها قرار دارد.
ب -در کنار آن یک نماد چشم قرار دارد.
ج -در کنار آن نماد دو دایره_وجود دارد.
د -در کنار آن یک نماد زنجیر وجود دارد.
-۱۶۲با اجرای کدام یک از دستورات زیر لایه های انتخابی ادغام می شود ؟
الف- Merge Layer
ب- Merge Linked
ج- Merge Selected
د- Flatten Image
-۱۶۳کدام یک از گزینه های زیر شی ء انتخابی را یک سطح به جلو انتقال می دهد؟
الف- Bring to front
ب- Bring forward
ج- Send backward
د- Send to back
-۱۶۴کلید میانبر برای پنل لایه ها چیست؟
الف- F5
ب- F6
ج- F7
د- Ctrl+L
-۱۶۵اگر لایه انتخابی را بر روی آیکن Create New Layer در پنل لایه ها درگ نماییم چه اتفاقی خواهد افتاد؟
الف -یک لایه جدید ایجاد می شود.
ب -یک لایه کپی از لایه انتخابی ایجاد می شود.
ج -لایه انتخابی به یک لایه جدید منتقل می شود .
د -هیچ اتفاقی نمی افتد.
-۱۶۶دستور Object/Arrange/Send to current layer چه عملی انجام می دهد؟
الف -انتقال شی به لایه جدید
ب -انتقال شی به لایه جاری

ج -انتقال لایه انتخابی به لایه جاری

د -ادغام لایه انتخابی با لایه جدید

-۱۶۷نام رنگ با .....مشخص می شود؟

الف -انعکاس طول موج نوری

ب -ته رنگ

ج -فام

د -هر سه مورد

-۱۶۸کدام گزینه نادرست است؟

الف -فواصل مدل رنگی RGB بزرگ تر از مدل CMYK است.

ب -محدوده رنگی (Gamut) مدل RGB بزرگ تر از CMYK است.

ج -در مدل رنگی RGB اگر مقادیر هر سه رنگ برابربا ۲۵۵قرار داده شود رنگ سیاه خالص به وجود می آید.

د -در مدل رنگی HSB از یک چرخه رنگ استفاده می شود که دارای مقادیر ۰ تا ۳۶۰ درجه است.

-۱۶۹کلید میانبر برای نمایش یا مخفی کردن پنل COLOR کدام است؟

الف- F5

ب- F6

ج- F7

د- CTRL+C

-۱۷۰پسوند فایل کتابخا نه ای برای گروه های رنگ اختصاصی کاربر کدام است؟

الف- AES

ب- ASE

ج- ASI

د- AIS

-۱۷۱با استفاده از دستور ..... در منوی OBJECT می توان تعداد سطوح رنگی را در گرادیان تعیین کرد؟

الف- Extract

ب- Expand

ج- Radial

د- liner

-۱۷۲به ناحیه بین هر چهار Mesh Point اصطلاحا .....گفته می شود که دارای ویژگی رنگ پذیری است؟

الف- Mesh Patch

ب- Anchor Point

ج- Mesh Line

د- Anchor Patch

-۱۷۳در پنجره Creat Object Mesh و در بخش Appeatance کدام گزینه درست است؟

الف -گزینه Flatرنگ شی ءرا به صورت یکدست و یکنواخت نمایش می دهد.

ب -گزینه TO Center رنگ اصلی شیء را بتدریج در مرکز به رنگ سفید تبدیل می کند.

ج -گزینه TO center رنگ اصلی شی ء را نتدریج در مرکز به رنگ سفید تبدیل می کند.

د -هر سه مورد

-۱۷۴در پنل Transparency گزینه Blending Mode برای چه منظور استفاده می شود؟

الف -میزان شفایت رنگ شیء

ب -مد آمیختگی

ج -طیف رنگی

د -شبکه بندی شیء

-۱۷۵برای تغییر اندازه بافت از پنجره تنظیمات کدام ابزار استفاده می شود؟

الف- Scale

ب- Transform

ج- Selection

د- Direct Selection

-۱۷۶یک خط عمودی یا افقی از متن که از نقطه ی کلیک شروع شده و تا قسمتی که کاراکترهای متنی ادامه دارند گسترش می یابد ..... نام دارد؟

الف- Point Type

ب- Artistic Text

ج- Graphic Text

د- Point Type و Artistic Text

-۱۷۷کلید میانبر برای نمایش یا عدم نمایش پنل Character کدام است؟

الف- F5

ب- F4

ج- CTRL+T

د- CTRL+C

-۱۷۸کدام فضای کاری Work Space مربوط به متون می باشد.

الف- Paragraph

ب- Character

ج- Type

د- Typography

-۱۷۹از نمادها برای خروجی های .....و..... استفاده می شود.

الف- FLA وswf

ب- SWF و SVG

ج- JPG وPNG

د- SVG وPNG

-۱۸۰به نمادهای گرافیکی که از کتابخانه ، برروی ArtBoard قرار گرفته ودرقسمت های پروژه مورد استفاده قرار می گیرند اصطلاحا ..... می گوییم.

الف- Symbol

ب- Instance

ج -نماد

د -هرسه مورد

-۱۸۱برای فعال کردن پنل symbol از کلیدهای ترکیبی استفاده می کنیم.

الف- F11

ب- F8

ج- Shift+Ctrl+F11

د- Shift+Ctrl+F8

-۱۸۲کدام یک از راه های زیر برای ایجاد یک نماد جدید به کار می رود؟

الف -عنصر انتخاب شده را به پنل Symbol

ب -روی آیکن درپایین پنلsymbol کلیک کنید.

ج -ازمنوی پنلsymbolگزینهNew symbolراانتخاب کنید.

د -هرسه مورد

-۱۸۳گزینهRegistrationدرپنجرهsymbol Option برای چه منظوراستفاده می شود.

الف -برای تعیین نام نماد

ب -برای تعیین نوع نماد

ج -برای تعیین نقطه ثقل نماد

د -برای ارتباط نمادها

-۱۸۴مهم ترین ویژگی کاربانمادهاکدام است؟

الف -خاصیت تکرارپذیری

ب -کاهش حجم فایل

ج -قابلیت اعمال ویژگی هابه نمادها

د -هرسه مورد

-۱۸۵کدامیک ازپنل های زیربرای اعمال ومدیریت جلوه های ظاهری مورداستفاده قرارمی گیرد؟

الف- Appearance

ب- symbol

ج- Transparency

د- Effect

-۱۸۶کدام گزینه برای فعال کردن پنلAppearanceاستفاده می شود؟

الف- F6

ب- Ctrl+F6

ج- Shift+F6

د- Ctrl+Shift+F6

-۱۸۷برای مشاهده نوع تصاویر وارد شده در یک سند به لحاظ وابستگی و غیر وابستگی از کدام پنل استفاده می کنید؟

الف- Appearance

ب- Link

ج- Layer

د- Transparency

-۱۸۸دستور ..... یک روش اصلی وارد کردن فرمت های مختلف فایل ها شامل گرافیکی ، تصویری ، متنی ، ترسیمی و ... به داخل اسناد نرم افزار Illustrator است.

الفLink -
بEmbed -
جPlace -
دInsert -
-۱۸۹برای ایجاد ماسک بعد از انتخاب شکل Clipping Mask و شی ء مورد نظر چه عملی انجام می دهید؟
الفObject | Clipping Mask -
بObject | Make -
جCTRL+7 -
دCTRL+8 -
-۱۹۰جلوه های برداری دارای خاصیت ..... و جلوه های پیکسلی دارای خاصیت ..... می باشند.
الف -غیر مخرب و غیر قابل ویرایش و حذف مخرب و قابل ویرایش و حذف
ب -غیر مخرب و قابل ویرایش و حذف مخرب و غیر قابل ویرایش و حذف
ج -مخرب و قابل ویرایش و حذف غیر مخرب و غیر قابل ویرایش و حذف
د -مخرب و غیر قابل ویرایش و حذف غیر مخرب و قابل ویرایش و حذف
-۱۹۱در کدام روش ، عمل سه بعدی سازی در نتیجه دوران یا دور زدن شی ء حول یک محور صورت می گیرد؟
الفExtrude And Bevel -
بRevolve -
جRotation -
دRound -
-۱۹۲با استفاده از دکمه ..... امکان قرار دادن یک نماد گرافیکی (Symbol) بر روی هر یک از سطوح تشکیل دهنده شی ء سه بعدی وجود دارد.
الفSurface -
بShading -
جBlend -
دMap Art -
-۱۹۳توسط کدام جلوه می توان قطعه مسیرهای تشکیل دهنده یک شی ء را بصورت دندانه دار و ناهموار درآورد؟
الفRasterize -
بRoughen -
جPucker -
دBloat -
-۱۹۴کدام یک از جلوه های گروه Stylize به معنی جلوه سایه داخلی است؟
الفFeather -
بInner Glow -
جOuter Glow -
دDrop Shadow -
-۱۹۵برای نمایش حجم فایل و تخمین مدت زمان دانلود فایل برای یک گرافیک وب از چه دستوری استفاده کرد ؟
الفstatus -

ب- information
ج- New from template
د- Save for web
-۱۹۶کدام یک از فرمت های زیر برای صفحات وب مناسب می باشند ؟
الف- Gif
ب- PNG
ج- JPG
د -هر سه مورد
-۱۹۷فرمت ..... قابلیت پشتیبانی ۶ میلیون رنگ را دارد و مناسب برای ارسال عکس و تصاویری است که تناژ رنگ های تدریجی در آنها وجود دارد ؟
الف- GIF
ب- PNG
ج- JPG
د- SWF
-۱۹۸فایل های که با فرمت ..... ایجاد می شوند حدود ۱۰ تا ۳۰ درصد نسبت به فایل هایی با پسوند GIF حجم کمتری اشغال می کنند .
الف- HTML
ب- PNG
ج- JPG
د- SWF
-۱۹۹پسوند مناسب برای ایجاد فایل پویانمایی کدام است ؟
الف- HTML
ب- PNG
ج- JPG
د- SWF
-۲۰۰با استفاده از دستور Object/Slice/Make می توان کلیه بخش های ..... را برش زد .
الف -انتخاب شده
ب -مشخص شده با خطوط راهنما
ج -گروه بندی شده
د -هر سه مورد
-۲۰۱در صنعت چاپ از کدام سیستم رنگی برای خروجی کاراستفاده می کنیم ؟
الف- RGB
ب- Grayscale
ج- Cmyk
د -هیچکدام
-۲۰۲برای تنظیم فاصله بوم های طراحی از کدام گزینه در پنجره New استفاده می کنیم ؟
الف- Units

ب- Spacing
ج- Bleed
د- Size
۲۰۳-برای کم و زیاد کردن تعداد پره های ستاره از کدام کلیدهای کیبورد استفاده می کنیم؟
الف -بالا و پایین
ب -چپ و راست
ج- Ctrl+2
د- Alt+Ctrl
۲۰۴-برای تنظیم درصد شفافیت رنگ یک Object در نوار تنظیمات از کدام گزینه استفاده می کنیم؟
الف- Style
ب- Opacity
ج- Stroke
د -هر سه مورد
۲۰۵-لیست کامل پنل‌ها را می‌توانید در منوی ..... ببینید.
الف- effect
ب- view
ج- window
د- object
۲۰۶-برای انتخاب یک شکل به صورت کامل از ابزار ..... استفاده می‌کنیم.
الف- Diret selection
ب- selection
ج- lasso
د- Magic wand
۲۰۷-کدام پنل جهت تغییر ویژگی‌های خط دور مورد استفاده قرار می‌گیرد؟
الف- expand
ب- width
ج- height
د- strok
۲۰۸-ابزار path eraser هم خانه ابزار ..... است.
الف- eraser
ب- ren
ج- pencil
د- Paint brush
۲۰۹-از فرمان ..... جهت ..... اشیاء انتخاب شده استفاده می‌کنیم.
الف- Mirror - آینه کردن
ب- Rotate -حرکت
ج- Scal -چرخاندن

دReflect -آینه‌کردن

-۲۱۰تغییر شکل ترکیبی با کدام دستور امکان پذیر است؟

الفTransform -

بTransform Each -

جEffect Transform -

دEdit Transform -

-۲۱۱از کدام کلیدهای ترکیبی جهت افزایش فونت استفاده می‌کنیم؟

الفShift+ctrl -+>

بctrl -+>

جShift+ctrl -++

دShift -+{

-۲۱۲کدام گزینه جزء قسمتهای مختلف محیط illustrator نمی‌باشد.

الف -نوارهای منو

ب -پنل کنترل

ج -نوار تنظیمات

د -نوار جستجو

-۲۱۳برای کاستن محدوده انتخاب از کلید ..... استفاده می‌کنیم.

الفCtrl -

بShift -

جAlt -

د -کلید-

-۲۱۴جهت انتخاب یک سری نقاط لنگری anchor point می تواند از دکمه ..... استفاده کنید.

الفCtrl -

بShift -

جAlt -

د -کلید+

-۲۱۵ناحیه‌ای که شما در آن کار می‌کنید چه نامیده می‌شود؟

الفdocument -

بcavas -

جArt board -

دboard -

-۲۱۶پنل ..... جهت خصوصیات ظاهری یک شی مورد استفاده قرار می گیرد.

الفlayer -

بproperties -

جstyle -

دappearance -

-۲۱۷جهت ایجاد یک بوم از پنل ابزار،ابزار ..... را انتخاب می کنیم.

الفDocument -
بCanvas -
جArt Board -
دRectangular -
-۲۱۸کلید میانبر برای بزرگ نمایی یک تصویر کدام گزینه است؟
الفShift - + +
بCtrl - + +
جSpacebar - + +
دAlt + T -
-۲۱۹حداقل حافظه Ram مورد نیاز برای اجرای نرم افزار Cc Illustration چقدر باید باشد؟
الف -۲۶۵ مگابایت
ب -۵۱۲ مگا بایت
ج -۱ گیگا بایت در سیستم عامل ۳۲بیتی
د -۲ گیگا بایت در سیستم عامل ۳۲ بیتی
-۲۲۰لیست کامل پنل ها را می توانید در منوی ..... ببینید.
الفEffect -
بView -
جWindow -
دObject -
-۲۲۱برای انتخاب یک شکل به صورت کامل از ابزار ..... استفاده می کنیم.
الفDirect Selection -
بSelection -
جLasso -
دMagic Wand -
-۲۲۲نزدیک ترین نقاط انتهایی از دو مسیر مجزای انتخاب شده اجرای کدام دستور بهترین گزینه خواهد بود؟
الف -دستور Join در زیر منوی Shape از منوی Object
ب -دستور Join در زیر منوی Object
ج -دستور Join در زیر منوی Path از منوی Object
د -دستور Convert از زیر منوی Path از منوی Object
-۲۲۳کدام پنل جهت تغییر ویژگی های خط دوره مورد استفاده قرار می گیرد.
الفExpand -
بLine Option -
جShape -
دStroke -
-۲۲۴کدام ابزار جهت ایجاد خط دوره با پهنای متفاوت می باشد؟
الفWarp -
بWidth -

ج- Height
د- Weight
-۲۲۵ابزار Eraser Path هم خانه ی ابزار .... است.
الف- Eraser
ب- Pen
ج- Pencil
د- Paint Brush
-۲۲۶به کمک قلم موهای .....می توانید یک ترسیمه دلخواه را در امتداد یک مسیر پخش کنید.
الف- Pattern
ب- Scatter
ج- Calligraphic
د- Brush paint
-۲۲۷برای اتصال نزدیک ترین نقاط انتهایی از دو مسیر مجزای انتخاب شده اجرای کدام دستور بهترین گزینه خواهد بود؟
الف -دستور Join در زیر منوی Shape از منوی Object
ب -دستور Join در زیر منوی Object
ج -دستور Convert از زیر منوی Path از منوی Object
د -دستور Join در زیر منوی Path از منوی Object
-۲۲۸به کمک فرمان ..... می توانید تصاویر رستررا به برداری تبدیل کنید.
الف- Trace
ب- Expand
ج- Convert
د- Embed
-۲۲۹جهت ایجاد تغییرات در خصوصیات ظاهری یک شکل از کدام پنل استفاده می کنیم؟
الف- Properties
ب- Appearance
ج- Symbol
د- Layer
-۲۳۰جهت افزودن سبک گرافیکی ساخته شده به جمع مجموعه های سبک از کدام گزینه استفاده می کنیم؟
الف -منوی Object و فرمان Style Graphic S
ب -پنل Style و فرمان Style Graphic Save در قسمت object
ج -منوی File و فرمان Style Graphic S
د -منوی Edit و فرمان Style Graphic S
-۲۳۱جهت قراردادن لایه روی همه ی لایه ها از گزینه ..... استفاده می کنیم.
الف- Bring To Front
ب- Send Backward
ج- Bring Forward
د- Send To Back

-۲۳۲از کدام کلید برای انتخاب چند لایه به صورت پیوسته استفاده می کنیم.

الف- Alt

ب- Ctrl

ج- Shift

د -+

-۲۳۳کلید میانبر برای دستورmake کدام است؟

الف- ctrl+m

ب- ctrl+x

ج- Alt+ctrl+x

د- Alt+ctrl+m

-۲۳۴کدام دستور یک چهار ضلعی را تبدیل به Art board می کند ؟

الف- Fit to artboard bound

ب- Fit to select

ج- Convert to artboards

د- Convert to fit

-۲۳۵برای نرم و هموار سازی مسیر از کدام دستور استفاده می شود ؟

الف- Smooth

ب- Grid

ج- Tweening

د- Fidelity

-۲۳۶برای ادغام کردن اشکال از کدام گزینه از پنجره Pathfinder استفاده می کنیم ؟

الف- linqo

ب- Minus

ج- Intersect

د- Unit

-۲۳۷کدام دستور دو نقطه کنترلی ابتدایی و انتهایی مسیر را با خطی به یکدیگر متصل می کند ؟

الف- Minus

ب- Joine

ج- Outline

د- Smooth

-۲۳۸کدام گزینه موضوع انتخاب شده را فقط یک گام به جلو منتقل می کند ؟

الف- Bring to front

ب- Send backward

ج- Senad to back

د- Bring forward

-۲۳۹برای گروه بندی کردن اشکال از کدام منو و کدام گزینه استفاده می شود ؟

الف- object/lock

ب- object/joune
ج- object/group
د- view/group
-۲۴۰کدام دستور برای بازیابی ناحیه اتخاب قبلی استفاده می شود؟
الف- deselect
ب- reselect
ج- inverse
د- Move
-۲۴۱برای تغییر اندازه شیء نسبت به مرکز کدام کلید را نگه می دارید؟
الف- alt
ب- ctrl
ج- shift
د- ctrl+alt
-۲۴۲کدام دستور برای قرینه سازی شیءبه کار می رود؟
الف- Rotate
ب- scale
ج- Reflect
د- inverse
-۲۴۳کدام دستور نادرست است؟
الف -دستورEach transform کلیه عملیات تغییر شکل شیء را به طورهمزمان انجام می دهد.
ب -دستور transform againعمل تغییر شکل را به حالت قبل بر می گرداند.
ج -دستورMove میتواند شیء را ویرایش کند.
د- free transform - کلیه عملیات تغییر شکل شیءرا ه طور همزمان انجام می دهد.
-۲۴۴توسط کدام گزینه می توان اشیاء را گروه کرد ؟
الف- Object / Group
ب- New Layer
ج- Edit / Group
د- Nested Group
-۲۴۵دستور Flatten Atrwork در منوی پنل Layer چه کاری انجام می دهد؟
الف -لایه فعال را به لایه زیرین ادغام می نماید.
ب -لایه فعال را با لایه روی آن ادغام می نماید.
ج -تمام لایه ها را بصورت یک لایه در می آورد.
د -فقط لایه هایی که دیده می شوند را با هم ادغام می نماید.
-۲۴۶وجود ایکن چشم در کنار لایه نشانه چیست ؟
الف -اتصال لایه
ب -گروه شدن لایه
ج -فعال بودن لایه

د -نمایش لایه

-۲۴۷لایه فعال لایه ای است که ..... .

الف -بر روی سایر لایه ها قرار دارد.

ب -در کنار آن یک نماد چشم قرار دارد.

ج -در کنار آن نماد دو دایره _ وجود دارد.

د -در کنار آن یک نماد زنجیر وجود دارد.

-۲۴۸با اجرای کدام یک از دستورات زیر لایه های انتخابی ادغام می شود ؟

الف- Merge Layer

ب- Merge Linked

ج- Merge Selected

د- Flatten Image

-۲۴۹کدام یک از گزینه های زیر شیء انتخابی را یک سطح به جلو انتقال می دهد؟

الف- Bring to front

ب- Bring forward

ج- Send backward

د- Send to back

-۲۵۰کلید میانبر برای پنل لایه ها چیست؟

الف- F5

ب- F6

ج- F7

د- Ctrl+L

-۲۵۱اگر لایه انتخابی را بر روی آیکن Create New Layer در پنل لایه ها درگ نماییم چه اتفاقی خواهد افتاد؟

الف -یک لایه جدید ایجاد می شود .

ب -یک لایه کپی از لایه انتخابی ایجاد می شود.

ج -لایه انتخابی به یک لایه جدید منتقل می شود .

د -هیچ اتفاقی نمی افتد.

-۲۵۲دستور Object/Arrange/Send to current layer چه عملی انجام می دهد؟

الف -انتقال شی به لایه جدید .

ب -انتقال شی به لایه جاری .

ج -انتقال لایه انتخابی به لایه جاری.

د -ادغام لایه انتخابی با لایه جدید.

-۲۵۳اگر بخواهیم یک شکل را حالت تکرار شونده داشته باشد باید چه تغییری بر روی آن انجام دهیم ؟

الف- symbol

ب- recent

ج- style

د- pattern

-۲۵۴کدام یک از نرم افزارهای زیر برای کار با تصاویر پیکسلی است؟

الف- Corel draw
ب- Illustrator
ج- Photoshop
د- Freehand
-۲۵۵با انتخاب کدام گزینه تمامی پنجره های اسناد به صورت شناور نمایش داده می شوند؟
الف- Cascade
ب- Float All Windows
ج- Consolidate All
د- TILE
-۲۵۶فضای کاری اصلی و پیش فرض نرم افزار ایلستریتور کدام است؟
الف- Essential
ب- Layout
ج- Automation
د- Typography
-۲۵۷تغییر واحد اندازه گیری خط کش از چه مسیری است؟
الف -روی یک از خط کش ها دابل کلیک می کنیم
ب -روی یک از خط کش ها کلیک چپ می کنیم
ج -از مسیر preference(type
د -از مسیر preference(Units
-۲۵۸برای فعال کردن خطوط راهنمای هوشمند از چه گزینه ای استفاده می شود؟
الف- View(Smart Guides
ب- View(Snap to Guides
ج- View(Guides
د- View(Grid
-۲۵۹پسوند پیش فرض ایلستریتور برای ذخیره فایل ها کدام است؟
الف- Ai
ب- SVG
ج- PDF
د- PSD
Raster effects-۲۶۰ مطلوب برای اسناد وب کدام است؟
الف -۷۲ppi
ب -۳۰۰ppi
ج -۱۵۰ppi
د -۴۰۰ppi
-۲۶۱برای حذف Art board کدام گزینه صحیح است؟
الف -راست کلیکDELET(
ب- DELET - صفحه کلید

ج- EDIT(DELET
د- ERASER TOOL
-۲۶۲اساس کار با تصاویر Bitmap چیست؟
الف -پیکسل
ب -بردار
ج -منحنی
د -خط
-۲۶۳برای تنظیم فاصله بوم های طراحی از کدام گزینه در پنجره New استفاده می کنیم ؟
الف- Units
ب- Spacing
ج- Bleed
د- Size
-۲۶۴کدام گزینه تنظیمات پیشرفته_ تری برای ایجاد یک سند جدید در اختیار شما قرار می_دهد؟
الف- Properties
ب- Advanced
ج- Customize
د- Control
-۲۶۵برای ویرایش بوم طراحی (تغییر اندازه ،موقعیت قرار گیری و...) از کدام ابزار استفاده می کنیم؟
الف- Art board
ب- Scale
ج- Direct selection
د- Transform
-۲۶۶برای استفاده از خطوط راهنمای هوشمند کدام گزینه باید غیر فعال باشد؟
الف- Snap
ب- Snap to Guides
ج- Snap to Grid
د -نیازی به غیر فعال کردن گزینه ای نیست.
-۲۶۷کلید میانبر بزرگ نمایی کدام است؟
الف- Ctrl و+
ب- Ctrl و-
ج- Ctrl و >
د- Ctrl و <
-۲۶۸"مجموعه ای از قطعه مسیرهایی می باشند که اساس و ساختار آنها را نقاط تشکیل می دهد."مربوط به کدام گزینه است؟
الف -مسیر
ب -خط
ج -خطوط شبکه
د -خطوط راهنما

-۲۶۹برای رسم یک مسیر بسته توسط ابزار pencil از چه کلیدی استفاده می شود؟

الف- Ctrl

ب- Alt

ج- Shift

د- Space

-۲۷۰با استفاده از چه وسیله ای می توان میزان دقت pencil را تغییر داد؟

الف- Tolerances

ب- Fidelity

ج- Measure

د- Path Eraser

-۲۷۱استفاده از کدام یک از ابزار های زیر تعداد گره های موجود بر روی یک مسیر را افزایش می دهد؟

الف- Delete anchor point

ب- Add anchor point

ج- Direct selection

د- Convert anchor point

-۲۷۲در یک مسیر به فاصله بین هر دو نقطه..... می گویند.

الف- Anchor Point

ب- Segment Path

ج- Path

د- Distance

-۲۷۳از کدام ابزار برای نرم کردن (هموار کردن) قسمت های تیز مسیر استفاده می شود؟

الف- Smooth

ب- Path Eraser

ج- Fidelity

د- Lasso

-۲۷۴برای رسم یک شکل حلزونی از کدام ابزار استفاده می شود؟

الف- Spiral

ب- Speed

ج- Polygon

د- Ellipse

-۲۷۵از کدام ابزار برای انتخاب کامل شیء، جابه جایی و تغییر اندازه آن استفاده می شود؟

الف- Selection Tool

ب- Direct Selection Tool

ج- Group Selection Tool

د- Magic Wand

-۲۷۶برای انتخاب گروهی اشیاء به صورت جداگانه و کم یا اضافه کردن آنها از سایر اشیاء انتخاب شده، در هنگام استفاده از ابزار، می توانیم کدام کلید را پایین نگه داریم؟

الفAlt -
بShift -
جCtrl -
دSpace -
-۲۷۷اگر در هنگام استفاده از ابزار Direct Selection کلید Alt را پایین نگه داریم این ابزار به کدام ابزار تبدیل می شود؟
الفSelection Tool -
بDirect Selection Tool -
جGroup Selection Tool -
دLasso -
-۲۷۸برای انتخاب کردن و حرکت دادن جزعی از یک شی از کدام گزینه استفاده می شود؟
الفDirect Selection Tool -
بGroup Selection Tool -
جSelection Tool -
دLasso -
-۲۷۹از کدام ابزار برای انتخاب گروهی هر یک از مسیرهای تشکیل دهنده یک شیء استفاده می_شود؟
الفDirect Selection Tool -
بGroup Selection Tool -
جSelection Tool -
دMagic Wand -
-۲۸۰کدام دستور برای قرینه سازی استفاده می‌شود؟
الفScale -
بReflect -
جRotate -
دShear -
-۲۸۱کدام دستور شی را نسبت به محور افقی یا عمودی زاویه دار می‌کند ؟
الفScale -
بReflect -
جRotate -
دShear -
-۲۸۲کدام ابزار برای چرخش دادن Object ها استفاده می شود؟
الفMove -
بReflect -
جRotate -
دShear -
-۲۸۳کدام گزینه آخرین دستور تغییر شکل اعمال شده بر روی اشیاء مورد نظر را مجدداً تکرار می_کند؟
الفTransform again -
بTransform each -

ج- Free Transform
د- Transform repeat
-۲۸۴با کدام گزینه می توان شی انتخابی را در تمام جهات تغییر شکل داد و ساختار شکل را بهم ریخت؟
الف- Free Distort
ب- Perspective Distort
ج- Free Transform
د- Constrain
-۲۸۵برای تغییر اندازه شیء نسبت به مرکز کدام کلید را نگه می دارید؟
الف- Alt
ب- Ctrl
ج- Shift
د- Alt + ctrl
-۲۸۶با پائین نگه_داشتن کدام کلید ، تناسب بین پهنا و ارتفاع در هنگام تغییر اندازه حفظ می_شود؟
الف- Alt
ب- Ctrl
ج- Shift
د- Alt + ctrl
-۲۸۷زمانی که مسیرها با یکدیگر همپوشانی دارند با کدام گزینه می توان مسیرهای ترکیبی مختلفی ایجاد کرد؟
الف- Find
ب- Pathfinder
ج- Transform
د- Constrain
-۲۸۸در کدام مدل رنگ های اصلی دورتا دور محیط دایره قرار گرفته اند و از محیط به طرف مر کز دایره، غلظت رنگ کم می شود و روشنایی رنگ از بالا به پایین کمتر می شود؟
الف- Hsb
ب- Rgb
ج- Grayscale
د- CMYK
-۲۸۹به ناحیه بین هر چهار Mesh Point اصطلاحا .....گفته می شود که دارای ویژگی رنگ پذیری است.
الف- Mesh Patch
ب- Mesh Line
ج- Anchor Patch
د- Mesh point
-۲۹۰درجه ی اشباع رنگ را چه می نامند؟
الف- Saturation
ب- Brightness
ج- Hue

د- Fam

-۲۹۱کدام پنل امکان اقدام به ساخت پروژه های گرافیکی با تنوع رنگی مورد نظر را می دهد؟

الف- Color

ب- Swatches

ج- Gradient

د- Color picker

-۲۹۲در کدام یک از مدل های رنگ زیر از دو رنگ سیاه و سفید و طیف خاکستری استفاده شده است؟

الف- RGB

ب- Grayscale

ج- CMYK

د- Black & white

-۲۹۳اگر stroke به صورت خط چین باشد ، با کدام گزینه می توان فاصله بین قطعه ها را تعیین کرد؟

الف- Dash

ب- Gap

ج- Sap

د- Weight

-۲۹۴کدام ابزار برای ایجاد طیف رنگ ها روی Object است؟

الف- Gradient

ب- Live paint

ج- Swatches

د- Grayscale

-۲۹۵دو نوع طیف رنگی گرادینت کدام هستند؟

الف- Radial و linear

ب- Linear و rectangle

ج- Radial و ellipse

د- Radial و polygon

-۲۹۶برای تعیین زاویه شیب رنگی در پنل گرادیانت از کدام گزینه ها استفاده می شود؟

الف- Corner

ب- Angle

ج- Location

د- Type

-۲۹۷برای تنظیم درصد شفافیت رنگ یک Object در نوار تنظیمات از کدام گزینه استفاده می شود؟

الف- Opacity

ب- Brightness

ج- Gradient

د- Blending

-۲۹۸برای تجزیه objectها ازکدام فرمان استفاده می شود؟

الفExpand -
بSlice -
جBlend -
دOffset path -
-۲۹۹کدام مدل رنگ در کارهای چاپی و لیتوگرافی استفاده می شود؟
الفHsb -
بRgb -
جGrayscale -
دCMYK -
-۳۰۰کدام گزینه جوهر اصلی مورد استفاده در چاپگرهای رنگی نیست؟
الفBlack -
بBlue -
جMagenta -
دYellow -
-۳۰۱منظور از fill ..... و Stroke..... است.
الف -بخش پر کننده - خط دور
ب -خط دور - بخش پر کننده
ج -بخش پر کننده - دستگیره
د -دستگیره - خط دور
-۳۰۲برای تعیین ضخامت stroke از کدام گزینه استفاده می شود؟
الفWeight -
بGap -
جCap -
دdash -
-۳۰۳کدام فضای کاری Work space مربوط به متون می باشد؟
الفPrinting & proofing -
بTypography -
جParagraph -
دCalligraphic -
-۳۰۴کدام نماد نشانه سرریز شدن متن در یک محدوده است؟
الف -مربع با علامت + درون آن
ب -مربع با علامت - درون آن
ج -مربع با علامت (درون آن
د -مربع با علامت (درون آن
-۳۰۵برای تغییر اندازه متن کدام گزینه صحیح نیست ؟
الفType(size -
ب -پنل paragraph

ج -پنل character
د -نوار کنترل
-۳۰۶کدام گزینه در طراحی متنهای کوتاه کاربرد دارد؟
الف- Type tool
ب- Area type tool
ج- Touch type tool
د- Vertical area type tool
-۳۰۷کدام گزینه برای طراحی متن کاربرد دارد؟
الف- Type tool
ب- Pen
ج- Pencil
د- Paintbrush
-۳۰۸برای تعیین نوع فونت متن کدام گزینه صحیح نیست ؟
الف- Type(font
ب -پنل character
ج -پنل paragraph
د -نوار کنترل
-۳۰۹برای ایجاد تایپ نقطه ای کدام گزینه استفاده می شود؟
الف- Vertical area type tool
ب- Type tool
ج- area type tool
د- Touch type tool
-۳۱۰برای ایجاد متن پاراگرافی کدام گزینه استفاده نمی شود؟
الف- Vertical area type tool
ب- Type tool
ج- area type tool
د- Touch type tool
-۳۱۱برای نوشتن روی مسیر کدام گزینه استفاده می شود؟
الف- Vertical area type tool
ب- area type tool
ج- Type on a path tool
د- Touch type tool
-۳۱۲برای تبدیل متن به مسیر یا شکل کدام گزینه استفاده می شود؟
الف- Type(create outline
ب- Object(create outline
ج- Type(outline stroke
د- Object(outline stroke

-۳۱۳کدام پالت برای اعمال و مدیریت جلوه های ظاهری استفاده می شود؟

الف- Transparency

ب- Appearance

ج- Art board

د- Effect

-۳۱۴پالت Appearance کدام خصوصیت را نشان نمی دهد؟

الف- Fill

ب- Stroke

ج- Effect

د- Mask

-۳۱۵برای اعمال خاصیت opacity روی اشیا کدام پنل استفاده نمی شود؟

الف- Transparency

ب- Appearance

ج- Control

د- Layer

-۳۱۶در کدام پالت خاصیت opacity به صورت اختصاصی برای fill و stroke نمایش داده می شود؟

الف- Transparency

ب- Stroke

ج- Control

د- Appearance

-۳۱۷برای طراحی چند stroke برای یک object از کدام پالت استفاده می شود؟

الف- Transparency

ب- Stroke

ج- Control

د- Appearance

-۳۱۸برای اعمال چند سبک گرافیکی روی یک Object با نگه داشتن کدام کلید ،سبک مورد نظر را روی Object درگ می شود؟

الف- Alt

ب- Ctrl

ج- Shit

د- Tab

-۳۱۹برای حذف کامل جلوه های اعمال شده روی object در پالت Appearance ،کدام گزینه صحیح است؟

الف- Delete selected item

ب- Delete Appearance

ج- Clear Appearance

د- Clear item

.....-۳۲۰..نمایش یک منظره سه بعدی در یک صفحه دو بعدی است.

الفPerspective -
بMesh -
جBlend -
دShear -
-۳۲۱در حالت پیش فرض نمایش شبکه پرسپکتیو به چه صورت است؟
الف -۱p-normal
ب -۲p-normal
ج -۳p-normal
دP-normal4 -
-۳۲۲برای طراحی یک ساختمان بطوریکه از نمای بالا به آن نگاه کنید کدام نما بهتراست؟
الف -۱p-normal
ب -۲p-normal
ج -۳p-normal
دP-normal4 -
-۳۲۳کلید میانبربرای انتخاب و فعال کردن صفحه راست شبکه پرسپکتیو (right grid) کدام است؟
الف -۱
ب -۲
ج -۳
د -۴
-۳۲۴برای تغییر نوع شبکه پرسپکتیوکدام گزینه استفاده می شود؟
الفView(perspective grid -
بObject(perspective grid -
جType(perspective grid -
دEdit(perspective grid -
-۳۲۵برای قفل کردن شبکه پرسپکتیوکدام گزینه استفاده می شود؟
الفView(perspective grid (lock grid -
بView(perspective grid (lock station -
جObject(perspective grid (lock grid -
دObject(perspective grid (lock station -
-۳۲۶برای ساخت یک شی سه بعدی به روش دوران حول یک محور از کدام گزینه استفاده می شود؟
الفExtrude -
بBevel -
جRotate -
دRevolve -
-۳۲۷برای تعیین عمق شی در بعد سوم از کدام استفاده می شود؟
الفExtrude depty -
بCap -

ج- Bevel
د- Height
-۳۲۸برای قرار دادن سیمبل روی سطح شی سه بعدی از کدام گزینه استفاده می شود؟
الف- Map art
ب- More option
ج- Extrude
د- Bevel
-۳۲۹وجود آیکن چشم در کنار لایه نشانه چیست؟
الف -پنهان کردن لایه
ب -غیرفعال بودن لایه
ج -فعال بودن لایه
د -نمایش لایه
-۳۳۰لایه فعال چگونه است؟
الف -در کنار آن نماد دو دایره وجود دارد.
ب -در کنار آن نماد یک دایره وجود دارد.
ج -در کنار آن نماد قفل وجود دارد.
د -در کنار آن یک نماد زنجیر وجود دارد.
-۳۳۱با اجرای کدام یک از دستورات زیر لایه های انتخابی ادغام می شوند؟
الف- Merge Layer
ب- Merge Linked
ج- Merge Selected
د- Flatten selected
-۳۳۲کدام یک از گزینه های زیر شیء انتخابی را یک سطح به جلو انتقال می دهد؟
الف- Bring to front
ب- Bring forward
ج- Bring back
د- Bring backward
-۳۳۳برای حذف لایه_ها یا زیر لایه_ها از کدام گزینه استفاده می_کنیم؟
الف -انتخاب گزینه Delete Layer از منوی پنل Layer
ب -راست کلیک روی لایه و delete
ج -انتخاب لایه و delete صفحه کلید
د -کلیک روی نماد چشم
-۳۳۴در پالت لایه_ها کدام نماد برای غیر قابل ویرایش کردن لایه_ بکار می_رود؟
الف -نماد دو دایره
ب -نماد یک دایره
ج -نماد قفل
د -نماد زنجیر

-۳۳۵گزینه template در قسمت layer option همانند کدام گزینه عمل می کند ؟

الف- Name

ب- Color

ج- Show

د- Lock

-۳۳۶لایه های غیر قابل چاپ در پنل لایه با کدام حالت نمایش داده می شوند ؟

الف- Italic

ب- Bold

ج- Bold + italic

د- Underline

-۳۳۷برای کپی کردن لایه ها کدام گزینه صحیح نیست ؟

الف -لایه مورد نظر را انتخاب کرده و از منوی پنل layerگزینه duplicate را انتخاب کنید.

ب -لایه مورد نظر را روی نماد create new layer در پایین پنل درگ کنید .

ج -با پایین نگه داشتن کلید alt و درگ کردن لایه مورد نظر

د -دابل کلیک روی لایه مورد نظر

-۳۳۸برای ایجاد ماسک برشی یا clipping maskکدام گزینه صحیح نیست؟

الف- clipping mask (object

ب- make clipping mask (layer panel

ج -راست کلیک make clipping mask (

د- make clipping mask (transparency panel

-۳۳۹برای ایجاد ماسک شفافیت یا opacity maskکدام گزینه صحیح ا ست؟

الف- make mask (transparency panel

ب- make mask (object

ج- make mask (layer panel

د -راست کلیک make mask (

-۳۴۰درماسک شفافیت یا opacity maskکدام گزینه عملکرد رنگ سفید و مشکی را معکوس می کند؟

الف- Edit

ب- Invert

ج- Release

د- Reflect

-۳۴۱برای تغییر ترتیب قرارگیری اشیا بر روی یکدیگر بعد از انتخاب شی و کلیلک راست از کدام گزینه استفاده می‌کنیم؟

الف- Select

ب- Arrange

ج- Transform

د- Group

-۳۴۲برای تغییر نوع نمودار از کدام گزینه استفاده می شود؟

الف- Object(graph(type

ب- Object(graph(data
ج- Object(graph(design
د- Object(graph(column

۳۴۳-برای دسترسی مجدد به پنجره داده های نمودار از کدام گزینه استفاده می شود؟

الف- Object(graph(type
ب- Object(graph(data
ج- Object(graph(design
د- Object(graph(column

۳۴۴-برای رسم نمودار دایره ای از کدام گزینه استفاده می شود؟

الف- Stacked column graph
ب- Scatter graph
ج- Pie graph
د- Area graph

۳۴۵-برای قرار دادن راهنمای نمودار در بالای نمودار از کدام گزینه استفاده می شود؟

الف- Object(graph(type
ب- Object(graph(data
ج- Object(graph(design
د- Object(graph(column

۳۴۶-برای انتقال فایل ایلوستریتور از یک رایانه به رایانه دیگر(جابجایی فایل) کدام دستور مناسب است؟

الف- Package
ب- Place
ج- Export
د- Save

۳۴۷-برای ذخیره کردن سند در فرمت برداری از کدام دستور استفاده می شود؟

الف- Save as
ب- Import
ج- Place
د- Export

۳۴۸-برای خروجی گرفتن از سند در فرمتهای رستر و پیکسلی از کدام دستور استفاده می شود؟

الف- Save as
ب- Import
ج- Place
د- Export

۳۴۹-برای جایگذاری تصویر در برنامه illustrator از کدام فرمان استفاده می شود؟

الف- Place
ب- Export
ج- Insert

د- Import

-۳۵۰برای اینکه تصویر به صورت وابسته به فایل اصلی در سند ایلوستریتور قرارداده شود کدام گزینه انتخاب می شود؟

الف- Embed

ب- Link

ج- Template

د- Relink

-۳۵۱کدام فرمت برای ذخیره تصاویر برای انتشار در وب مناسب نیست؟

الف- Png

ب- Jpg

ج- Gif

د- Psd

-۳۵۲کدام گزینه از کاربردهای برنامه ایلوستریتور نیست؟

الف -طراحی لوگو

ب -طراحی کارت ویزیت

ج -طراحی پوستر

د -ویرایش عکس

-۳۵۳برای ذخیره کردن سند در فرمت png از کدام دستور استفاده می شود؟

الف- Import

ب- Export

ج- Place

د- Save as

-۳۵۴برای نصب برنامه illustrator حداقل سرعت پردازنده چقدراست؟

الف -۱,۸ مگا هرتز

ب -۱,۸ گیگا هرتز

ج -۵۱۲ مگابایت

د -۵۱۲ مگاهرتز

-۳۵۵کدام گزینه در نوار دستورات قرار گرفته و نحوه مرتب سازی پنجره ها را مشخص می کند؟

الف- Arrange document

ب- Float all windows

ج- Arrange windows

د- Tabbed

-۳۵۶حداقل ram کارت گرافیک برای اجرای نرم افزار illustrator چقدر باید باشد؟

الف -۵۱۲ مگابایت

ب -۱۲۸ مگابایت

ج -۲۵۶ مگابایت

د -۶۴ مگابایت

-۳۵۷کلید میانبر دستور open کدام است؟

الف- CTRL+O
ب- ALT+P
ج- ALT+O
د- CTRL+P
-۳۵۸با کدامیک از دستورات زیر می توان برای خط یک مسیر ، یک رنگ دلخواه تعیین کرد؟
الف- Fill path
ب- Stroke path
ج- Clipping path
د- Save path
-۳۵۹توسط کدام ابزار می توان یک مسیر دلخواه ترسیم کرد؟
الف- Line tool
ب- pen tool
ج- Type tool
د- Hand tool
-۳۶۰از کدام پالت برای مدیریت مسیرها استفاده می شود؟
الف- History
ب- Layer
ج- Path
د- Info
-۳۶۱کلید میانبر برای نمایش یا پنهان کردن پالت brush کدام است؟
الف- F7
ب- F5
ج- CTRL+B
د- CTRL+R
-۳۶۲کلید میانبر دستور show bounding box کدام است؟
الف- SHIFT+CTRL+S
ب- SHIFT+CTRL+B
ج- SHIFT+B
د- CTRL+S
-۳۶۳کدام ابزار بر اساس تشابه رنگ اشیاء را انتخاب می کند؟
الف- Selection
ب- Group selection
ج- Magic wand
د- Lasso
-۳۶۴کلید میانبر ابزار lasso چیست؟
الف- L
ب- S

ج- Q
د- O
-۳۶۵کدام دستور برای بازیابی ناحیه انتخاب قبلی استفاده می شود؟
الف- Deselect
ب- Move
ج- Reselect
د- Inverse
-۳۶۶برای تغییر اندازه شی نسبت به مرکز کدام کلید نگه داشته می شود؟
الف- Alt
ب- Ctrl
ج- Shift
د- CTRL+ALT
-۳۶۷کدام دستور برای قرینه سازی شی بکار می رود؟
الف- Rotate
ب- Scale
ج- Reflect
د- Invers
-۳۶۸کدام گزینه نام رنگ نیست؟
الف -انعکاس طول موج
ب -ته رنگ
ج -فام
د -انعکاس
-۳۶۹کدام گزینه نادرست است؟
الف -فایلهای مد رنگی RGB کوچکتر از مد رنگی CMYK است.
ب -محدوده رنگی مدل RGB بزرگتر از CMYK است.
ج -در مدل رنگی HSB از یک چرخه رنگ استفاده می شود که دارای مقادیر ۰ تا ۳۶۰ درجه می باشد.
د -در مدل رنگی RGB اگر مقادیر هر سه رنگ برابر ۲۵۵ قرار داده شود رنگ سیاه خالص بوجود می آید.
-۳۷۰کلید میانبر برای نمایش یا مخفی کردن پنل color کدام است؟
الف- F5
ب- F7
ج- CTRL+C
د- F6
-۳۷۱یک خط عمودی یا افقی از متن که از نقطه ی کلیک،شروع شده و تا قسمتی که کاراکترهای متنی ادامه دارند گسترش می یابد .....نام دارد.
الف- Point type
ب- Artistic text
ج- Graphic text

د- Character

-۳۷۲کلید میانبر برای نمایش یا عدم نمایش پنل character کدام است؟

الف- CTRL+T

ب- F5

ج- F4

د- CTRL+C

-۳۷۳کدام فضای کاری مربوط به متن است؟

الف- Typography

ب- Paragraph

ج- Character

د- Type

-۳۷۴جهت افزودن سبک گرافیکی ساخته شده به جمع مجموعه های سبک از کدام گزینه استفاده می کنیم؟

الف -منوی object و فرمان save graphic style

ب -پنل style و فرمان save graphic style در قسمت option

ج -منوی file و فرمان save graphic style

د -منوی edit و فرمان save graphic style

-۳۷۵برای فعال کردن پنل symbol از کلیدهای ترکیبی ..... استفاده می کنیم.

الف- F11

ب- SHIFT+CTRL+F11

ج- F8

د- CTRL+F11

-۳۷۶کدام گزینه صحیح نیست؟

الف -عنصر انتخاب شده را به پنل symbol درگ کنید

ب -ابزار create new symbol را انتخاب کنید.

ج -بر روی آیکن در پایین پنل symbol کلیک کنید.

د -از منوی پنل symbol گزینه ی new symbol را انتخاب کنید.

-۳۷۷برای ایجاد اندازه های تصادفی و نامنظم از چه ابزاری می توان استفاده کرد؟

الف- Symbol

ب- Symbol size

ج- Gradient

د- Object

-۳۷۸به نمادهای گرافیکی که ازکتابخانه،بر روی art board قرارگرفته ودرقسمت های مختلف پروژه مورداستفاده قرارمی گیرنداصطلاحاً..... می گوییم.

الف- Instance

ب- Symbol

ج -گرافیک

د -نماد

-۳۷۹توسط کدام جلوه می توان قطعه مسیرهای تشکیل دهنده یک شی ء را به صورت دانه دار و ناهموار درآورد؟

الفRasterize -

بRoughen -

جBloat -

دpucker -

-۳۸۰گزینه extrude depth تعیین کننده چه چیزی درتصویر می باشد؟

الف -نوع لبه ها

ب -سایه

ج -عمق

د -جهت سایه

۳-۳۸۱d rotate باعث ..... می شود.

الف -تنظیم سایه تصاویر

ب -عمق دادن به تصاویر

ج -چرخش یک تصویر دو بعدی در فضای سه بعدی

د -سه بعدی کردن تصاویر

-۳۸۲هنگام استفاده از جلوه d۳ مقدار پرسپکتیو در چه بازه ای قابل تغییر است؟

الف -۰ تا ۱۸۰ درجه

ب -۰ تا ۱۰۰ درجه

ج -۰ تا ۱۶۰ درجه

د -۰ تا ۳۶۰ درجه

-۳۸۳برای ایجاد کردن یک استوانه با استفاده از یک مستطیل کدام گزینه منوی effect را به کار می بریم؟

الف۳ -d/rotate

ب۳ -d/extrude and bevel

ج۳ -d/revolve

د۳ -d/rectangle

-۳۸۴کدامیک از علامت های زیر در پنل لایه ها نشانگر آنست که عنصر هدف بوده است؟

الف - 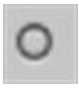

ب - 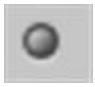

ج - 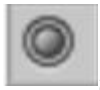

د - 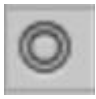

-۳۸۵دستور flatten artwork در منوی پنل layer چه کاری انجام می دهد؟

الف -لایه فعال را با لایه زیرین اغام می نماید.

ب -لایه فعال را با لایه رویی ادغام می کند.

ج -فقط لایه هایی که دیده می شوند را با هم ادغام می کند.
د -تمام لایه ها را به صورت یک لایه در می آورد.
-۳۸۶وجود آیکن چشم در کنار لایه نشانه چیست؟
الف -اتصال لایه
ب -گروه شدن لایه
ج -فعال بودن لایه
د -نمایش لایه
-۳۸۷برای رسم نمودار دایره ای از کدام ابزار استفاده می کنیم؟
الف- Pie graph
ب- Line graph
ج- Area graph
د- Bar graph
-۳۸۸با استفاده از دکمه ..... امکان قرار دادن یک نماد گرافیکی (symbol) بر روی هر یک از سطوح تشکیل دهده شیء سه بعدی وجود دارد.
الف- Map art
ب- Shading
ج- Surface
د- Blend
-۳۸۹برای مشاهده نوع تصاویر وارد شده در یک سند به لحاظ وابستگی و غیر وابستگی ،از کدام پنل استفاده می شود؟
الف- Appereance
ب- Link
ج- Layer
د- Transperancy
-۳۹۰دستور.....یک روش اصلی واردکردن فرمت های مختلف فایلهاشامل گرافیکی،تصویری،متنی،ترسیمی و.....به داخل اسنادنرم افزارillusrator است.
الف- Link
ب- Place
ج- Embed
د- Insert
-۳۹۱جلوه های برداری دارای خاصیت .... و جلوه های پیکسلی دارای خاصیت ..... است.
الف -غیر مخرب و غیر قابل ویرایش و حذف مخرب - قابل ویرایش و حذف
ب -غیر مخرب و قابل ویرایش و حذف مخرب - غیر قابل ویرایش و حذف
ج -مخرب و قابل ویرایش و حذف غیر مخرب - غیر قابل ویرایش و حذف
د -مخرب و غیر قابل ویرایش و حذف غیر مخرب - قابل ویرایش و حذف
-۳۹۲ذخیره کردن تصویر برای وب سایت یا نمایش روی صفحه نمایشگر Quality بین.....و Resolution Depth روی..... تنظیم شود.
الف -۱۲ - screen

ب -۱۲- multiplay

ج -۶ تا ۸- Screen

د -۵ تا ۸ - multiplay

-۳۹۳یکی از این نرم افزار های پایه ادوبی..... است که جهت تولید تصاویر ..... استفاده می شود.

الف -فتوشاپ-برداری دوبعدی

ب -فتوشاپ-برداری و پیکسلی

ج -ایلوستریتور-پیکسلی

د -ایلوستریتور- برداری دو بعدی

-۳۹۴برای تغییر نوع ابزار انتخاب شده در یک گروه از ابزارهای جعبه ابزار کدام کلیدها به کار می رود؟

الف- SHIFT+CLICK

ب- ALT+CLICK

ج- Double click

د- Select

-۳۹۵کدام کلید میانبر ابزار selection tool است؟

الف- M

ب- V

ج- O

د- Y

-۳۹۶ابزار measure tool اطلاعات اندازه گیری را در کدام پنل نمایش می دهد؟

الف- Navigator

ب- Info

ج- Measure

د- Color

-۳۹۷کدام ابزار جهت تغییر حالت نقاط لنگری در مسیر استفاده می شود؟

الف- Pen tool

ب- Convert anchor point

ج- Add anchor point

د- Delete anchor point

-۳۹۸برای فعال کردن ابزار selection در هنگام کار با سایر ابزارها کدام کلید را نگه می داریم؟

الف- Alt

ب- Ctrl

ج- Shift

د- CTRL+ALT

-۳۹۹کدام گزینه برای ترکیب یا تجزیه مسیرها بکار می رود؟

الف- Compound path

ب- Shape builder

ج- Pathfinder

دLive paint bucket -

-۴۰۰کدام گزینه نادرست است؟

الف -دستور transform each کلیه عملیات تغییر شکل شی را به طور همزمان انجام می دهد.

ب -دستور move می تواند شی را ویرایش کند.

ج -دستور transform again عمل تغییر شکل را به حالت قبل باز می گرداند.

دFree transform - کلیه عملیات تغییر شکل شی را به طور همزمان انجام می دهد.

-۴۰۱توسط کدام گزینه می توان اشیاء را گروه کرد؟

الفobject/new layer -

بObject/new group -

جObject/group -

دEdit/group -

-۴۰۲از فرمان ..... جهت ..... اشیاء انتخاب شده استفاده می کنیم؟

الفMirror - - آیینه کردن

بRotate - -حرکت

جReflect -آیینه کردن-

دScale -چرخاندن-

-۴۰۳کدام یک از ابزارهای زیرکارش تغییر شکل برشی است؟

الفScale -

بRotate -

جShear -

دDistort -

-۴۰۴پسوند فایل کتابخانه ای برای گروه های رنگ اختصاصی کاربر کدام است؟

الفAES -

بALS -

جASL -

دASE -

-۴۰۵با استفاده از دستور ..... در منوی object می توان تعداد سطوح رنگی را در گرادیان تعیین کرد؟

الفExtract -

بRadial -

جLiner -

دExpand -

-۴۰۶به ناحیه بین هر چهار mesh point اصطلاحاً ..... گفته می شود که دارای ویژگی رنگ پذیری است.

الفMesh line -

بAnchor point -

جAnchor path -

دMesh path -

-۴۰۷برای تغییر مد رنگی در پالت رنگ color کدام گزینه درست است؟

الف- Double click
ب- ALT+SHIFT
ج- SHIFT+M
د- SHIFT+CLICK
-۴۰۸در کادر محاوره ای type on a path option باعث می شود متن روی مسیر آیینه شود؟
الف- Flip
ب- Mirror
ج- Effect
د- Align
-۴۰۹جهت فراخوانی یک فایل word به داخل سند در محیط illustrator کدام گزینه مناسب است؟
الف- File/place
ب- File/insert
ج- File/import
د- Object/place
-۴۱۰کدام ابزار جهت نوشتن عمودی روی مسیر مورد استفاده قرار می گیرد؟
الف- Vertical type on a path tool
ب- Vertical area type tool
ج- Vertical type tool
د- Type on a path tool
-۴۱۱از کدام کلیدهای ترکیبی جهت افزایش فونت استفاده می شود؟
الف- SHIFT+CTRL+>
ب- CTRL+[
ج- SHIFT+CTRL++
د- SHIFT+]
-۴۱۲گزینه type در پنجره symbol option برای چه منظور استفاده می شود؟
الف -برای تعیین نام نماد
ب -برای تعیین نوع نماد
ج -برای تعیین نقطه ثقل نماد
د -برای ارتباط نمادها
-۴۱۳کدام یک از پنل های زیر برای اعمال مدیریت جلوه های ظاهری مورد استفاده قرار می گیرد؟
الف- Symbol
ب- Appearance
ج- Effect
د- Transparency
-۴۱۴برای ویرایش live effect از چه پالتی استفاده می شود؟
الف- Attributes
ب- Appearance

ج- Document
د- Symbol
۴۱۵-برای ایجاد symbol کدام گزینه صحیح است؟
الف- Mesh
ب- Symbol sprayer
ج- Gradient
د- Interest
۴۱۶-کاربرد فرمان release with perspective کدام گزینه است؟
الف -جهت جابجایی صفحه برای تطبیق اشیاء
ب -جهت خارج شدن از شبکه پرسپکتیو
ج -جهت جداسازی یک شیء پرسپکتیو
د -جهت پیوست کردن یک شیء معمولی به شبکه پرسپکتیو
۴۱۷-با انتخاب گزینه ی ..... شی به شبکه پرسپکتیو چفت می شود.
الف- Snap to line
ب- Lock grid
ج- Snap to grid
د- Lock perspective
۴۱۸-از کدام گزینه می توان برای سه بعدی کردن متن استفاده نمود؟
الف- Revolve
ب- ۳ d rectangle
ج- Extrude and bevel
د- Scribble
۴۱۹-لایه فعال لایه ای است که .....
الف -بر روی سایر لایه ها قرار دارد.
ب -در کنار آن یک نماد چشم قرار دارد.
ج -در کنار آن یک نماد زنجیر قرار دارد.
د -در کنار آن نماد 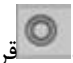 قرار دارد.
۴۲۰-با اجرای کدامیک از دستورات زیر لایه های انتخابی ادغام می شوند؟
الف- Merge layer
ب- Merge linked
ج- Flatten image
د- Merge selected
۴۲۱-کلید میانبر برای پنل لایه ها چیست؟
الف- F5
ب- F6
ج- CTRL+L

د- F7

-۴۲۲از نمادها برای خروجی ..... و ..... استفاده می شود.

الف- SVG,SWF

ب- FLA,SWF

ج- JPG,PNG

د- PNG,SVG

-۴۲۳برای فعال کردن پنل SYMBOL از کلیدهای ترکیبی ..... استفاده می کنیم.

الف- SHIFT+CTRL+F11

ب- F11

ج- F8

د- SHIFT+F8

-۴۲۴کدام یک از فرمت های زیر برای صفحات وب مناسب می باشد؟

الف- Gif

ب- Png

ج- Jpg

د- Html

-۴۲۵برای نمایش حجم فایل و تخمین مدت زمان دانلود فایل برای یک گرافیک وب از چه دستوری استفاده می شود؟

الف- Status

ب- Save for web

ج- New form template

د- Information

-۴۲۶فرمت ..... قابل پشتیبانی ۶ میلیون رنگ را دارد و مناسب برای ارسال عکس و تصاویری است که تناژ رنگ های تدریجی در آنها وجود دارد.

الف- Gif

ب- Jpg

ج- Png

د- Swf

-۴۲۷ذخیره کردن تصویر برای چاپ Quality روی .....تنظیم شودو Resolution Depth روی ..... قرار بگیرد.

الف -۱۲- low

ب -۶ تا ۸ - high

ج -۱۲- High

د -۶ تا ۸ - low

-۴۲۸این شغل با مشاغل ..... در ارتباط نمی باشد.

الف -ناشر کتاب و مجلات

ب -چند رسانه ای

ج -طراحان وب

د -امور اداری

-۴۲۹برای نمایش پنل ها از کدام منو استفاده می شود؟
الفWindow -
بEdit -
جView -
دSelect -
-۴۳۰کدام یک از نرم افزارهای زیر مختص کار با تصاویر پیکسلی است؟
الفPhotoshop -
بCorelDraw -
جIllustrator -
دFreehand -
-۴۳۱اساس کار با تصاویر Bitmap چیست؟
الف -پیکسل
ب -بردار
ج -منحنی
د -خطی
-۴۳۲کلید میانبر دستور save as کدام است؟
الفSHIFT+CTRL+S -
بSHIFT+S -
جCTRL+S -
دALT+S -
-۴۳۳گزینه Work Space در کدام منو قرار دارد؟
الفWindow -
بEdit -
جView -
دSelect -
-۴۳۴کدام یک از پروفایلهای زیر در پنجره new برای ایجاد اسناد مانیتوری بکار می رود؟
الفBasic RGB -
بPrint -
جDevice -
دVideo and film -
-۴۳۵فرمت پیش فرض فایلهای illustrator چیست؟
الفAI -
بEPS -
جSVG -
دILS -
-۴۳۶فضای کاری پیش فرض نرم افزار کدام است؟
الفEssentials -

ب- Automation
ج- Layout
د- Painting
۴۳۷-کلید میانبر نمایش یا مخفی کردن نقاط راهنما grid چیست؟
الف- CTRL+"
ب- CTRL+G
ج- CTRL+SHIFT+G
د- CTRL+;
۴۳۸-برای استفاده از خطوط راهنمای هوشمند کدام گزینه باید غیرفعال باشد؟
الف- Snap to grid
ب- Snap
ج- Snap to guides
د- Guide
۴۳۹-استفاده از کدام یک از ابزارهای زیر تعداد گره های موجود بر روی یک مسیر را افزایش می دهد؟
الف- Free transform pen
ب- Add anchor point
ج- Delete anchor point
د- Direct selection
۴۴۰-در یک مسیر به فاصله ی بین هر دو نقطه ..... می گویند.
الف- Anchor point
ب- Segment path
ج- Path
د- Distance
۴۴۱-برای ایجاد یک مسیر بسته کدام کلید بکار می رود؟
الف- Shift
ب- Alt
ج- Ctrl
د -دابل کلیک
۴۴۲-نقاطی که سبب اتصال مسیرها به یکدیگر به صورت تند و زاویه دار می شوند چه نام دارد؟
الف- Cusp
ب- Corner point
ج- Symmetrical
د- Smooth point
۴۴۳-برای چرخش و تغییر جهت دادن سمبلهایی که با ابزار اسپری رسم کرده ایم کدام گزینه صحیح است؟
الف- Symbol style tool
ب- Symbol satin tool
ج- Symbol spin tool

د- Symbol shift tool

-۴۴۴برای کپی موضوعات در هنگام درگ کردن کلید .... را انتخاب می کنیم.

الف- Space bar

ب- Shift

ج- Alt

د- Ctrl

-۴۴۵در هنگام استفاده از ابزار free transform برای ثابت نگه داشتن نسبت طول و عرض شیء کدام کلید را پایین نگه می داریم؟

الف- Alt

ب- Ctrl

ج- Shift

د- Space bar

-۴۴۶کلید میانبر برای دستیابی به paintbrush tool کدام گزینه است؟

الف- ALT+B

ب- SHIFT+B

ج- B

د- CTRL+B

-۴۴۷در پنجره create object mesh و در بخش appearance کدام گزینه نادرست است؟

الف -گزینه flat رنگ شیء را به صورت یکدست و یکنواخت نمایش می دهد .

ب -گزینه to center رنگ اصلی شی را به تدریج در مرکز به رنگ سفید تبدیل می کند.

ج -گزینه to edge رنگ اصلی شی را به تدریج در لبه ها به رنگ سفید تبدیل می کند.

د -گزینه opacity رنگ اصلی شیء را به رنگ سفید تبدیل می کند.

-۴۴۸در پنل transparency گزینه blending mode برای چه منظور استفاده می شود؟

الف -میزان شفافیت رنگ شیء

ب -طیف رنگی

ج -شبکه بندی شیء

د -مد آمیختگی

-۴۴۹برای تغییر اندازه بافت از پنجره تنظیمات کدام ابزار استفاده می شود؟

الف- Transform

ب- Selection

ج- Direct selection

د- Scale

-۴۵۰کدام یک از آیکن های زیر مربوط به ابزار mesh است؟

الف- 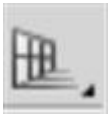

ب - 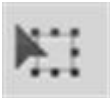

ج - 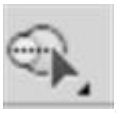

د - 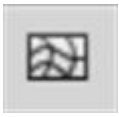

-۴۵۱جهت چینش متن در اطراف یک تصویر از مسیر ..... اقدام می کنیم.

الفEffect/text warp/make -

بObject/text warp -

جEffect/text warp -

دObject/text warp/make -

-۴۵۲به کمک کدام گزینه می توان خطوط دور کارکترهای متن را به مسیر برداری تبدیل کرد؟

الفType/create outline -

بObject/create outline -

جEffect/expand -

دObject/expand -

-۴۵۳به کمک این ابزار می توان تک تک کارکترهای یک نوشته را مستقل از سایر کارکترها تغییر مکان داد ، چرخاند یا ابعاد آن را تغییر داد؟

الفTouch type -

بPath selection -

جDirect selection -

دSelection -

-۴۵۴جهت تنظیمات مربوط به سه بعدی کردن متن کدام گزینه جهت اندازه ی عمق متن در بعد سوم استفاده می شود؟

الفExtrude and bevel -

بMap art -

جSurface -

دPosition -

-۴۵۵از کدام کلیدهای ترکیبی جهت کاهش فونت استفاده می شود؟

الفSHIFT+CTRL+< -

بCTRL+] -

جSHIFT+CTRL++ -

دSHIFT+] -

-۴۵۶برای قرار دادن سمبل روی وجوه مختلف یک مکعب از کدام گزینه پنجره d۳ استفاده کنیم؟

الفBevel -

بMap art -

جCap -

د- More option

-۴۵۷با چه ابزاری می توان موج های خطی ترکیبی ایجاد کرد؟

الف- Mesh

ب- Blend

ج- Spain

د- Blend offset

-۴۵۸برای ایجاد ماسک بعد از انتخاب شکل clipping mask و شی ء مورد نظر چه عملی انجام می دهید؟

الف- CTRL+F7

ب- CTRL+7

ج- Object/make

د- Edit/clipping mask

-۴۵۹کدام یک از جلوه های گروه stylize به معنی جلوه سایه داخلی است؟

الف- Feather

ب- Inner glow

ج- outer glow

د- Drop shadow

-۴۶۰در هنگام استفاده از جلوه d۳ برای تغییر در عمق یک شیء گزینه ..... را افزایش می دهیم.

الف- Cap

ب- Bevel

ج- Depth

د- Surface

-۴۶۱گزینه bevel ..... تصویر ۳ بعدی را تعیین می کند؟

الف -نوع لبه ها

ب -جهت بعد تصاویر

ج -عمق

د -سایه تصاویر

-۴۶۲در کدام روش ،عمل سه بعدی سازی در نتیجه دوران یا دور زدن شی حول یک محور صورت می گیرد؟

الف- Extrude and bevel

ب- Round

ج- Revolve

د- Rotation

-۴۶۳اگر لایه انتخابی را بر روی آیکن create new layer در پنل لایه ها درگ نماییم چه اتفاقی خواهد افتاد؟

الف -یک لایه جدید ایجاد می شود.

ب -لایه ی انتخابی به یک لایه جدید منتقل می شود.

ج -هیچ اتفاقی نمی افتد.

د -یک لایه کپی از لایه انتخابی ایجاد می شود.

-۴۶۴دستور object/arrange/send to current layer چه عملی انجام می دهد؟

الف -انتقال شیء به لایه جدید

ب -انتخاب لایه انتخابی به لایه جاری

ج -ادغام لایه انتخابی با لایه جدید

د -انتقال شی به لایه جاری

-۴۶۵فرمان..... باعث قرار گرفتن لایه زیر همه ی لایه ها می شود.

الف- Bring to front

ب- Send backward

ج- Bring forward

د- Send to back

-۴۶۶برای اینکه شیء انتخاب شده در بالاترین لایه قرار گیرد از گزینه ..... استفاده می کنیم.

الف- Arrange/send to back

ب- Transform/send to back

ج- Transform/bring to front

د- Arrange/bring to front

-۴۶۷برای رسم نمودار خطی از کدام ابزار استفاده می کنیم؟

الف- Line graph

ب- Pie graph

ج- Area graph

د- Bar graph

-۴۶۸مهم ترین ویژگی کار با نمادها کدام است؟

الف -کاهش حجم فایل

ب -خاصیت تکرار پذیری

ج -قابلیت اعمال ویژگی ها به نمادها

د -کیفیت چاپ

-۴۶۹فایل هایی که با فرمت ..... ایجاد می شوند حدود ۱۰ تا ۳۰ درصد نسبت به فایل هایی با پسوند gif حجم کمتری اشغال می کند.

الف- Html

ب- Png

ج- Jpg

د- Swf

-۴۷۰پسوند مناسب برای ایجاد فایل پویانمایی کدام است؟

الف- Jpg

ب- Swf

ج- Png

د- Gif

-۴۷۱با استفاده از دستور object/slice/make می توان کلیه بخش های ..... را برش زد.

الف -انتخاب شده

ب -گروه بندی شده

ج -مشخص شده با خطوط راهنما

د -مشخص شده با خطوط شبکه

-۴۷۲اگرمی خواهیددرخروجی EPS فونت های استفاده شده درطرح قرارگیردوفونت هاهنگامی که فرددیگری آن رابازمی کند دردسترس باشد،....را فعال کنید.

الفoption -

بFormat -

جEmbed Fonts -

دTransparency Preset -

-۴۷۳کسب و کار ،یک ..... است که برای فراهم کردن کالا، خدمات یا هر دو به ..... ایجاد شده‌است.

الف -سازمان- فروشنده

ب -شغل- مشتری

ج -شغل- فروشنده

د -سازمان- مشتری

-۴۷۴کدام گزینه در پنجره مرتب سازی تمام پنجره ها را به صورت شناور نمایش می دهد؟

الفArrange windows -

بFloat In windows -

جFloat all windows -

دTabbed -

-۴۷۵پنجره هایی هستند که در حقیقت برای مدیریت عملیات در حال اجرای برنامه به کمک کاربر می آید.

الف -جعبه ابزار

ب -پنل ها

ج -منو ها

د -پنجره Help

-۴۷۶برای نمایش پنل ها از کدام منو استفاده می کنیم؟

الفEdit -

بView -

جSelect -

دWindow -

-۴۷۷ویژگی ها و تنظیمات اختصاصی ابزارها در کدام نوار قابل تغییرو تنظیم است؟

الف -نوار کنترل

ب -نوار دستورات

ج -نوار وظیفه

د -نوار ابزار

-۴۷۸پسوند برنامه Illustrator چیست؟

الفFXG -

بAI -

ج- INDD
د- EPS
۴۷۹-کلید میانبر دستور Open کدام است؟
الف- Ctrl +O
ب- Alt +O
ج- Ctrl+ Alt +O
د- SHIFT +O
۴۸۰-ابزار Measure Tool اطلاعات اندازه گیری را در کدام پنل نمایش می دهد؟
الف- Navigator
ب- Measure
ج- Info
د- Color
۴۸۱-اگر در هنگام استفاده از ابزار Direct Selection کلید .....را پایین نگه دارید این ابزار Group Selection تبدیل می شود .
الف- Alt
ب- Shift
ج- ESC
د- Tab
۴۸۲-کلید میانبر دستور Show Bounding Box کدام است و این دستور در کدام منو قرار دارد؟
الف- Shift +Ctrl +S - منوی Window
ب- Shift+ Ctrl +B - منوی Window
ج- Shift +Ctrl +S - منوی View
د- Shift +Ctrl +B - منوی View
۴۸۳-کلید میانبر ابزار ذره بین کدام کلید می باشد؟
الف- CTRL+Z
ب- SPACE
ج- Z
د- M
۴۸۴-اگر بخواهیم از شکل کشیده شده کپی کنیم با انتخاب شکل همزمان کدام کلید را می گیریم و درگ می کنیم ؟
الف- ALT
ب- CTRL
ج- SHIFT
د -ترکیب هر سه کلید
۴۸۵-با کدام ابزار میتوان در جای جای فضای صفحه حرکت کرد؟
الف- Hand
ب- Zoom
ج- Pen tool

د- Eyedropper

-۴۸۶با استفاده از کدام گزینه می توانید به سرعت به آخرین فایل های ذخیره شده تان دسترسی پیدا نمایید؟

الف- file-place

ب- file-open

ج- file-save as

د- file-open Resent

-۴۸۷کلید میانبر CTRL + Q چه عملی را انجام می دهد؟

الف -بستن سند پیش رو

ب -بستن خط کش نرم افزار

ج -بستن برنامه

د -بستن تمامی پانلهای کمکی

-۴۸۸برای تنظیم روشنایی محیط نرم افزار از کدام گزینه استفاده می کنیم ؟

الف- edite-Pereferences-User Interface

ب- edite-Pereferences-Slice

ج- edite-Pereferences-Units

د- edite-Pereferences-Appearance Of Black

-۴۸۹توسط کدام ابزار می توان کمان ترسیم نمود ؟

الف- LINE SEGMENT

ب- ARC TOOLS

ج- SPIRAL TOOLS

د- HAND TOOLS

-۴۹۰چنانچه در هنگام ترسیم توسط ابزار Pencil کلید .....را پایین نگه دارید یک مسیر بسته ایجاد خواهد شد.

الف- Alt

ب- Ctrl

ج- Tab

د- Shift

-۴۹۱از این ابزار برای ترسیم چهار ضلعی با گوشه های گرد استفاده می شود.

الف- Ellipse

ب- Rectangle

ج- Rounded Rectangle

د- Star

-۴۹۲در هنگام استفاده از ابزار Flare دکمه های جهتی چه عملی انجام می دهند؟

الف -جابجایی هاله نورانی

ب -کم یا زیاد کردن اشعه ها و حلقه ها

ج -حذف اشعه ها

د -کوچک یا بزرگ کردن هاله نورانی

-۴۹۳کلید میانبر برای نمایش یا پنهان کردن پالت Brush کدام است؟

الفAlt +B -
بF7 -
جCtrl +B -
دF5 -
-۴۹۴با کدامیک از دستورات زیرمی توان برای خط یک مسیر،یک رنگ دلخواه تعیین کرد؟
الفFill Path -
بStroke Path -
جClipping Path -
دSave Path -
-۴۹۵استفاده از کدام یک از ابزار های زیر تعداد گره های موجود بر روی یک مسیر را افزایش می دهد؟
الفfreeform pen -
بdelete anchor point -
جdirect selection -
دadd anchor point -
-۴۹۶نقاطی که سبب اتصال مسیرها به یکدیگر به صورت تند و زاویه دار می شوند،چه نام دارند؟
الفCorner Point -
بCusp -
جSymmetrical -
دSmooth Point -
-۴۹۷ابزار SPIRAL TOOLSبرای رسم کدام شکل می باشد؟
الف -رسم خطوط مختلف
ب -رسم کمان
ج -رسم بیضی
د -رسم شکل حلزون
-۴۹۸در پالت STROKEکدام گزینه خطوط را تکه تکه می کند؟
الفCORNER -
بDASHED LINE -
جSCALE -
دALING STROKE -
-۴۹۹برای رسم خطوط کاملا افقی یا عمودی ویا خطوط با زاویه ۴۵درجه باید کدام کلید صفحه کلید را همزمان پایین نگه داشت؟
الفshift -
بAlt -
جctrl -
دCtrl+shift -
-۵۰۰دستور offset path چه عملی انجام می دهد ؟
الف -هم خط سازی اشیا
ب -کپی گرفتن از اشیا

ج -توزیع اشیا

د -تغییر شکل اشیا

-۵۰۱کدام پالت تمام ویژگی های اعمال شده به یک OBJECTیا مسیر را نمایش می دهد ؟

الفSWATCH -

بGRADIENT -

جIMAGE -

دAPPEARANCE -

-۵۰۲کدام بک از فرمان های زیر شکل هارا با هم ادغام می کند؟

الف -فرمان JOIN

ب -فرمانUNIT

ج -فرمان GROUP

د -فرمانEXCLUDE

-۵۰۳در Illustratorبرای این که بتوان نقاط موجود در مسیرها را مشاهده یا ویرایش کرد ازچه از ابزاری استفاده می کنیم ؟

الفConvert Anchor Point -

بDirect Selection -

جStroke -

دSelection -

-۵۰۴در پنجره Move این گزینه زاویه جابه جایی شی ء مورد نظر را تعیین می کند.

الفDistance -

بPreview -

جHorizontal -

دAngle -

-۵۰۵کدام دستور برای معکوس کردن یک ناحیه انتخابی استفاده می شود؟

الفReselect -

بDeselect -

جInverse -

دMove -

-۵۰۶با کمک این گزینه می توان به شکل مورد نظر عمق داد .

الفFree Transform -

بPerspective -

جFree Distort -

دConstrain -

-۵۰۷کدام دستور برای قرینه سازی شیءبکار می رود؟

الفRotate -

بScale -

جReflect -

دInverse -

-۵۰۸توسط کدام گزینه می توان اشیاء را گروه کرد؟
الفObject -Group -
بEdit -Group -
جNested Group -
دselect -Group -
-۵۰۹فرمان MINUS FRONT کدام عمل را انجام می دهد ؟
الف -شکل بالایی را از شکل زیرین کم می کند
ب -اشتراک شکل ها را کم می کند
ج -اشتراک دو شکل را نشان می دهد
د -شکل ها را در یک گروه قرار می دهد
-۵۱۰برای تغییر ویژگی های خط دوره از کدام پانل استفاده می کنیم؟
الفcolor -
بswatch -
جstroke -
دNotes -
-۵۱۱اگر بخواهیم stroke انتخابی ما در خارج از frame پیش فرض نرم افزار قرار گیرد کدام گزینه را بر می گزینیم؟
الفAlign stroke to Inside -
بAlign stroke to center -
جAlign stroke to into -
دAlign stroke to outside -
-۵۱۲هم خط سازی و توزیع اشیا در صفحه سند توسط کدام پانل انجام می شود؟
الفpathfinder -
بAlign -
جText warp -
دTransform -
-۵۱۳از ابزار Width برای چه منظوری استفاده می شود؟
الف -ایجاد خط دوره با پهنای متفاوت
ب -انتقال رنگ به اشیا
ج -ترسیم کمان
د -بزرگ نمایی صفحه
-۵۱۴توسط دستور Make چه عملی انجام می شود؟
الف -تنظیم شفافیت اشیا
ب -تنظیم مود ترکیب اشیا
ج -میان یابی اشکال
د -ایجاد مش گرادیان
-۵۱۵برای تبدیل نقاط یک مسیر از گوشه ای به هموار و بالعکس از کدام ابزار استفاده می شود ؟
الفSelection -

ب- Convert Anchor Point
ج- Add Anchor Point
د- Pen tool
۵۱۶-توسط کدام ابزار میتوان شکل ترسیمی را برید؟
الف- Knife
ب- Eyedropper
ج- Warp
د- Bloat
۵۱۷-ابزار Blob Brush چه عملی انجام می دهد؟
الف -شکافتن مسیر
ب -بیرون کشیدن یک ترسیمه
ج -جوش دادن دو شی با خصوصیات یکسان
د -ساده سازی یک مسیر برداری
۵۱۸-در ساخت یک قلم موی Scatter گزینه Spacing چه چیزی را تنظیم می کند؟
الف -اندازه اشیا پخش شونده
ب -فضای بین اشیا پخش شونده
ج -فاصله بین مسیر و اشیا پخش شونده
د -میزان چرخش اشیا نسبت به مسیر
۵۱۹-پهنای قلم مو را در ساخت قلم موهای Art Brushes توسط کدام گزینه تعیین می کنیم ؟
الف- Direction
ب- Overlap
ج- Stretch
د- Width
۵۲۰-برای ایجاد یک نقش و اعمال آن به زمینه یا خط دوره یک شی باید آن را به کدام پانل انتقال داد؟
الف- Color
ب- Gradient
ج- Swatches
د- Kuler
۵۲۱-با استفاده از این دستور می توانیم یک تصویر BIT MAPرا به یک تصویر برداری تبدیل کنیم؟
الف- TRACE
ب- GROUP
ج- JOIN
د- TRIM
۵۲۲-دستیابی به اطلاعات فایل های لینک شده از مهم ترین ویژگی های کدام پالت می باشد؟
الف- BRUSH
ب- LINKS
ج- GRADIENT

د- COLOR

-۵۲۳کدام ابزار بر اساس تشابه رنگی اشیاء را انتخاب می کند؟

الف- Selection

ب- Group Selection

ج- Lasso

د- Magic wand

-۵۲۴با استفاده از دستور .....در منوی Object می توان تعداد سطوح رنگی را در گرادیان تعیین کرد.

الف- Extract

ب- Expand

ج- Radial

د- Liner

-۵۲۵در پنجره Create Object Mesh و در بخش Appearance گزینه flat چه عملی انجام می دهد؟

الف -رنگ شی ء را به صورت یکدست و یکنواخت نمایش می دهد

ب -رنگ اصلی شیء را بتدریج در مرکز به رنگ سفید تبدیل می کند

ج -رنگ اصلی شیء را بتدریج در لبه ها به رنگ سفید تبدیل می کند

د -شی را بی رنگ می کند

-۵۲۶در پنل Transparency گزینه Blending Mode برای چه منظور استفاده می شود؟

الف -میزان شفافیت رنگ شیء

ب -مد آمیختگی

ج -طیف رنگی

د -شبکه بندی شیء

-۵۲۷تبدیلی که در آن تغییر رنگ به صورت خطی و با زاویه داده شده است چه نوع GRADINTمی باشد؟

الف- LINER

ب- CORNER

ج- RADIAL

د- ANGLE

-۵۲۸لغزنده های مدل RGBدر چه بازه ای مقدار می پذیرد؟

الف -صفر تا ۱۰۰

ب -صفر تا ۲۵۵

ج -۱۲۸- تا ۱۲۸

د -صفر تا ۲۵۶

-۵۲۹برای ایجاد یک گرادیانت شعاعی کدام گزینه از قسمت Type را انتخاب می کنیم؟

الف- Radial

ب- Liner

ج- Angle

د- Feather

-۵۳۰به کمک کدام ابزار میتوان رنگ موجود در هر شی را به fill منتقل کرد؟

الف- pen tools
ب- Hand
ج- Rectangle
د- Eyedropper
-۵۳۱برای انتخاب رنگ سیاه و سفید پیش فرض نرم افزار از کدام گزینه استفاده می کنیم؟
الف- None Apply
ب- Apply color
ج- Default fill and stroke
د- New swatch
-۵۳۲برای تعویض رنگ زمینه و خط دوره ی یک شی از کدام گزینه استفاده می کنیم؟
الف- None Apply
ب- Swap fill and stroke
ج- Default fill and stroke
د- New swatch
-۵۳۳کدام یک از مودهای رنگی زیر از رنگ سفید و سیاه خالص و طیف خاکستری ما بین این دو رنگ تشکیل شده است؟
الف- RGB
ب- HSB
ج- CMYK
د- Grayscale
-۵۳۴کلید میانبر برای نمایش یا عدم نمایش پنل Character کدام است؟
الف- F5
ب- F4
ج- Ctrl +T
د- Alt +T
-۵۳۵توسط کدام گزینه می توان متن را به صورت عمودی نوشت؟
الف- TYPE ON A PATH
ب- VERTICAL TYPE
ج- AREA TYPE
د- PARAGRAPH
-۵۳۶کدام گزینه فاصله بین حروف را افزایش می دهد؟
الف- LEADING
ب- KERNING
ج- TRACKING
د- AREA TYPE
-۵۳۷کدام گزینه پانل کاراکتر در نوشته های لاتین تمام کاراکترها را به حروف بزرگ تبدیل می کند؟
الف- All caps
ب- subscript

ج small caps -
د superscript -
-۵۳۸با استفاده از کدام گزینه می توان خط دوره حروف را استخراج کرد؟
الف largest Area -
ب Bounding Box -
ج text warp -
د create out line -
-۵۳۹عملیات تغییر فونت و سبک نوشته از کدام پانل انجام می شود؟
الف paragraph -
ب character -
ج stroke -
د links -
-۵۴۰دستور Find And Replace چه عملی را انجام می دهد؟
الف -یافتن و تعویض یک کلمه یا عبارت متنی
ب -جستجو و جایگزینی یک فونت به جای فونت دیگر
ج -تنظیم خصوصیات کادر متنی
د -درج فاصله مجازی
-۵۴۱توسط کدام جلوه می توان قطعه مسیر های تشکیل دهنده یک شیء را به صورت دندانه دار و ناهموار در آورد؟
الف Rasterize -
ب Roughen -
ج Pucker -
د Bloat -
-۵۴۲کدام یک از جلوه های گروه Stylize به معنی جلوه سایه خارجی است؟
الف Feather -
ب Inner Glow -
ج Outer Glow -
د Drop Shadow -
-۵۴۳توسط کدام پالت می توان شفافیت را کم و زیاد کرد؟
الف ALIGN -
ب TRANCPARENCY -
ج APPEARANCE -
د GRADIENT -
-۵۴۴پانل Graphic Styles برای چه عملیاتی استفاده می شود؟
الف -ایجاد ، اعمال و تکثیر سبکهای کاراکتری
ب -ایجاد ، اعمال و تکثیر سبکهای پاراگرافی
ج -ایجاد ، اعمال و تکثیر سبکهای گرافیکی
د -ایجاد ، اعمال و تکثیر سبکهای سمبل

-۵۴۵با کدام گروه افکت شما می توانید اشیا را به دلخواه محو کنید؟

الف- Blur

ب- Stylize

ج -D۳

د- Roughen

-۵۴۶افکت Convert To Shape چه عملی را انجام می دهد؟

الف -محو سازی شی

ب -تبدیل شکل هندسی

ج -سایه و نور دهی

د -سه بعدی سازی

-۵۴۷جلوه های برداری دارای خاصیت ..... و جلوه های پیکسلی دارای خاصیت ..... می باشند .

الف -غیر مخرب و غیر قابل ویرایش و حذف - مخرب و قابل ویرایش و حذف

ب -مخرب و قابل ویرایش و حذف - غیر مخرب و غیر قابل ویرایش و حذف

ج -غیر مخرب و قابل ویرایش و حذف مخرب و غیر قابل ویرایش و حذف

د -مخرب و غیر قابل ویرایش و حذف غیر مخرب و قابل ویرایش و حذف

-۵۴۸در کدام روش، عمل سه بعدی سازی در نتیجه دوران یا دور زدن شی ء حول یک محور صورت می گیرد؟

الف- Extrude And Bevel

ب- Revolve

ج- Rotation

د- Round

-۵۴۹با استفاده از دکمه .....امکان قرار دادن یک نماد گرافیکی بر روی شیء سه بعدی وجود دارد.

الف- Surface

ب- Shading

ج- Blend

د- Map Art

-۵۵۰روش سه بعدی سازی توسط دستور Extrude And Bevel به کدام روش عمل سه بعدی سازی را انجام می دهد؟

الف -برجسته سازی شی

ب -دور زدن شی حول یک محور

ج -چرخش شی تحت زاویه دلخواه

د -دور زدن و چرخش زاویه ای

-۵۵۱برای گذاشتن شی دوبعدی بر روی شی سه بعدی توسط کدام گزینه سطح مورد نظر برای انداختن شی را انتخاب می کنیم؟

الف- Surface

ب- Shading

ج- Blend

د- Map Art

-۵۵۲گزینه Light Intensity در جلوه Extrude And Bevel برای چه عملی استفاده می شود؟

الف -اندازه نور منعکس شده

ب -تعیین میزان نرمی سایه ها

ج -شدت نور

د -رنگ سایه

-۵۵۳اگر بخواهیم به یک ساختمان از نمای بالای آن نگاه کنید برای نمایش آن از کدام نمای پرسپکتیو استفاده می کنیم؟

الف۱ -Normal - p

ب۲ -Normal - p

ج۳ -Normal - p

د۴ -Normal - p

-۵۵۴اگر بخواهیم یک ریل راه آهن ترسیم کنیم برای نمایش آن از کدام نمای پرسپکتیو استفاده می کنیم؟

الف۱ -Normal - p

ب۲ -Normal - p

ج۳ -Normal - p

د۴ -Normal - p

-۵۵۵برای ذخیره یک شبکه پرسپکتیو که خودتان تنظیم کرده اید از کدام منو اقدام می کنیم؟

الفFile -

بEdit -

جView -

دObject -

-۵۵۶گزینه Snap to grid باعث چه عملی می شود؟

الف -مختصات Xو Yشبکه پرسپکتیو را تعیین می کند

ب -شی به شبکه پرسپکتیو چفت می شود

ج -شبکه پرسپکتیو را قفل و یا از حات قفل خارج می کند

د -کل شبکه پرسپکتیو را جا به جا می کند

-۵۵۷در حالت عادی نمایش شبکه پرسپکتیو در کدام نما است؟

الف۱ -Normal - p

ب۲ -Normal - p

ج۳ -Normal - p

د۴ -Normal - p

-۵۵۸دستور Flatten Artwork در منوی پنل Layerچه کاری انجام می دهد؟

الف -لایه فعال را با لایه زیرین ادغام می نماید

ب -لایه فعال را با لایه روی آن ادغام می نماید

ج -تمام لایه ها را بصورت یک لایه در می آورد

د -فقط لایه هایی که دیده می شوند را باهم ادغام می نماید

-۵۵۹وجود آیکن چشم در کنار لایه نشانه چیست؟

الف -اتصال لایه

ب -گروه شدن لایه

ج -فعال بودن لایه

د -نمایش لایه

-۵۶۰با اجرای کدام یک از دستورات زیر لایه های انتخابی ادغام می شوند؟

الف- Merge Layer

ب- Merge Selected

ج- Merge Linked

د- Flatten Image

-۵۶۱کدام یک از گزینه های زیر شیء انتخابی را یک سطح به جلو انتقال می دهد؟

الف- Bring to front

ب- Bring forward

ج- Send backward

د- Send to back

-۵۶۲کلید میانبر برای پنل لایه ها چیست؟

الف- F5

ب- F6

ج- F4

د- F7

-۵۶۳اگر لایه انتخابی را بر روی آیکن Create New Layer در پنل لایه ها درگ نماییم چه اتفاقی خواهد افتاد؟

الف -یک لایه جدید ایجاد می شود

ب -یک لایه کپی از لایه انتخابی ایجاد می شود

ج -لایه انتخابی به یک لایه جدید منتقل می شود

د -هیچ اتفاقی نمی افتد

-۵۶۴ایجاد یک ماسک برشی توسط کدام دستور انجام می پذیرد ؟

الف- Clipping Mask

ب- Compound Path

ج- Attributes

د- Divide Object Below

-۵۶۵برای فعال کردن پنل Symbol از .....استفاده می کنیم .

الف- F11

ب- F8

ج- Shift +Ctrl + F11

د- Shift +Ctrl + F8

-۵۶۶کدامیک از پنل های زیر برای اعمال و مدیریت جلوه های ظاهری مورد استفاده قرار می گیرد؟

الف- Appearance

ب- Symbol

ج- Transparency

د- Effect

-۵۶۷ابزار SYMBOL SPRAYER چه عملی انجام می دهد؟

الف -جا به جا کن سمبل

ب -جمع کننده سمبل

ج -افشاننده سمبل

د -تغییر دهنده اندازه سمبل

-۵۶۸کدام ابزار رنگ سمبل را تغییر می دهد؟

الفSYMBOL SPINNER -

بSYMBOL SPRAYER -

جSYMBOL SIZER -

دSYMBOL STINER -

-۵۶۹کدام گزینه از ابزار SYMBOLشکل ها را کم رنگ تر و شفافیت آن ها را کم می کند؟

الفSYMBOL SPINNER -

بSYMBOL SCREENER -

جSYMBOL SIZER -

دSYMBOL STINER -

-۵۷۰سمبل های ذخیره شده توسط کاربر در کدام قسمت قرار می گیرد؟

الفUser Defined -

بOther Library -

جLibrary -

دThumbnail -

-۵۷۱در پنجره Symbolism Tools Option گزینه Diameter چه چیزی را تنظیم می کند؟

الف -تنظیم شدت عملکرد سمبل

ب -تنظیم روش عملکرد سمبل

ج -تنظیم محدوده تاثیر گذاری سمبل

د -تنظیم چگالش سمبل ها

-۵۷۲دستور .....یک روش اصلی وارد کردن فرمت های مختف فایل ها شامل گرافیکی، تصویری، متنی، ترسیمی و..... به داخل اسناد نرم افزار Illustrator است.

الفLink -

بEmbed -

جPlace -

دInsert -

-۵۷۳فرمت PNG مناسب برای چه نوع خروجی می باشد؟

الف -مناسب برای ذخیره تصاویر در محیط وب

ب -فرمت مختص ترسیمات دو بعدی و سه بعدی در نرم افزار اتوکد

ج -فرمت مخصوص سیستم عامل مکینتاش

د -فرمت لایه باز برای فتوشاپ

-۵۷۴کدام فرمت هم اطلاعات فایلهای برداری و هم اطلاعات فایلهای رستر (Bitmap) را در خود نگهداری می کند؟

الفPSD -

ب- PNG
ج- EPS
د- BMP
-۵۷۵گزینه Resolution درخروجی ها به چه معنی می باشد؟
الف -صاف کردن لبه های دندانه دار
ب -مود رنگ
ج -حفظ شفافیت پس زمینه
د -کیفیت تصویر (تفکیک پذیری)
-۵۷۶ناحیه ای نشتی که حاشیه اطمینان برای برش خروجی نهایی در هنگام چاپ تنظیم می شود چه نام دارد؟
الف- Bleed
ب- Art board
ج- Spacing
د- Tabbed
-۵۷۷سایز استاندارد برای کارت ویزیت کدام است؟
الف -۴*۸ س
ب -۵*۹ س
ج -۵*۱۰ س
د -۶*۱۲ س
-۵۷۸سایز استاندارد برگه A4 کدام است؟
الف -۲۱۰*۲۹۷ MM
ب -۴۲۰*۲۹۷ MM
ج -۱۸۲*۲۵۷ MM
د -۲۱۰*۱۴۸ MM
-۵۷۹توسط کدام ابزار می توان تصویر را برای صفحات وب چند تکه کرد؟
الف- Blend
ب- Width
ج- Slice
د- Reflect
-۵۸۰ازکدام منو میتوان کلید میانبر تعریف کرد؟
الف- File
ب- Edit
ج- View
د- Object
-۵۸۱دستور Clean Up زیر منوی Path از منوی Object چع عملی انجام می دهد؟
الف -اشیا خارج صفحه بوم را پاک می کند
ب -المانهای اضافی سند مانند مسیر ها و باکسهای متنی خالی و اشیا بدون رنگ را پاک می کند
ج -رنگهای بلا استفاده در پانل Swatches را حذف می کند

د -ترسیمه های موجود در لایه های زیرین که دیده نمی شوند را پاک می کند

-۵۸۲کسب و کار به معنای چیست؟

الف -مبادله کالا با کالا

ب -خرید و فروش

ج -خرید و فروش و تجارت

د -معامله با اشخاص حقوقی

-۵۸۳کلید واقعی موفقیت کسب و کار چیست؟

الف -کسب تعهداتی از مشتریان کلیدی

ب -تامین منابع مالی

ج -برخورداری از شبکه ارتباطی قوی

د -منابع انسانی کارآمد

-۵۸۴به توافقنامه ای که برای انجام دادن یک سری فعالیتهای خاص و قابل ملاحظه بین دو طرف منعقد می گردد چه می گویند؟

الف -فرانشیز

ب -اجاره نامه

ج -قرارداد

د -مجوز

-۵۸۵بیان مهارتها، پیش زمینه و توانایی بالقوه کارکنان و همچنین بیان چیزی که انجام می گردد اشاره به کدام مفهوم دارد؟

الف -طراحی شغل

ب -تجزیه و تحلیل شغل

ج -مدل کسب و کار

د -شرح شغل

-۵۸۶کدام یک جزء بخش های اصلی تنظیم یک قرارداد حقوقی نمی باشد؟

الف -طرفین قرارداد

ب -موضوع قرارداد

ج -پیوست های قرارداد

د -مدت قرارداد

-۵۸۷در انجام یک پروژه Illustrator کدام گزینه جزء موارد الزامی نمی باشد؟

الف -طراحی

ب -مشورت

ج -اجرا

د -خلاقیت